Modèle CCYC : ©DNE

Nom de famille *(naissance)* **:**
(Suivi s'il y a lieu, du nom d'usage)

Prénom(s) :

N° candidat : **N° d'inscription :**

(Les numéros figurent sur la convocation.)

Liberté • Égalité • Fraternité
RÉPUBLIQUE FRANÇAISE

Né(e) le : / /

1.1

Évaluation

CLASSE : Première

VOIE : ☒ Générale ☐ Technologique ☐ Toutes voies (LV)

ENSEIGNEMENT : spécialité Numérique et Sciences Informatiques (NSI)

DURÉE DE L'ÉPREUVE : 02 h 00

Niveaux visés (LV) : LVA LVB

Axes de programme :

CALCULATRICE AUTORISÉE : ☐Oui ☒ Non

DICTIONNAIRE AUTORISÉ : ☐Oui ☒ Non

☒ Ce sujet contient des parties à rendre par le candidat avec sa copie. De ce fait, il ne peut être dupliqué et doit être imprimé pour chaque candidat afin d'assurer ensuite sa bonne numérisation.

☐ Ce sujet intègre des éléments en couleur. S'il est choisi par l'équipe pédagogique, il est nécessaire que chaque élève dispose d'une impression en couleur.

☐ Ce sujet contient des pièces jointes de type audio ou vidéo qu'il faudra télécharger et jouer le jour de l'épreuve.

Nombre total de pages : 18

L'épreuve consiste en 42 questions, rangées en 7 thèmes.
Le candidat gagne 1 point pour la réponse correcte et obtient un résultat nul pour une réponse fausse, une absence de réponse ou une réponse multiple.
Le résultat obtenu est transformé en note sur 20 selon la formule : nombre de points obtenus x 20/42.

Le candidat indique ses réponses aux questions en pages 3 et 4.
Seules les pages 1 à 4 sont rendues par le candidat à la fin de l'épreuve, pour être numérisées.
Les questions figurent sur les pages suivantes.

Modèle CCYC : ©DNE

Nom de famille *(naissance)* **:**
(Suivi s'il y a lieu, du nom d'usage)

Prénom(s) :

N° candidat : **N° d'inscription :**

(Les numéros figurent sur la convocation.)

Liberté • Égalité • Fraternité
RÉPUBLIQUE FRANÇAISE

Né(e) le : / /

1.1

Thème A : types de base

Réponse à la question 1	A	B	C	D
Réponse à la question 2	A	B	C	D
Réponse à la question 3	A	B	C	D
Réponse à la question 4	A	B	C	D
Réponse à la question 5	A	B	C	D
Réponse à la question 6	A	B	C	D

Thème B : types construits

Réponse à la question 1	A	B	C	D
Réponse à la question 2	A	B	C	D
Réponse à la question 3	A	B	C	D
Réponse à la question 4	A	B	C	D
Réponse à la question 5	A	B	C	D
Réponse à la question 6	A	B	C	D

Thème C : traitement de données en tables

Réponse à la question 1	A	B	C	D
Réponse à la question 2	A	B	C	D
Réponse à la question 3	A	B	C	D
Réponse à la question 4	A	B	C	D
Réponse à la question 5	A	B	C	D
Réponse à la question 6	A	B	C	D

Thème D : interactions entre l'homme et la machine sur le Web

Réponse à la question 1	A	B	C	D
Réponse à la question 2	A	B	C	D
Réponse à la question 3	A	B	C	D
Réponse à la question 4	A	B	C	D
Réponse à la question 5	A	B	C	D
Réponse à la question 6	A	B	C	D

Thème E : architectures matérielles et systèmes d'exploitation

Réponse à la question 1	A	B	C	D
Réponse à la question 2	A	B	C	D
Réponse à la question 3	A	B	C	D
Réponse à la question 4	A	B	C	D
Réponse à la question 5	A	B	C	D
Réponse à la question 6	A	B	C	D

Thème F : langages et programmation

Réponse à la question 1	A	B	C	D
Réponse à la question 2	A	B	C	D
Réponse à la question 3	A	B	C	D
Réponse à la question 4	A	B	C	D
Réponse à la question 5	A	B	C	D
Réponse à la question 6	A	B	C	D

Thème G : algorithmique

Réponse à la question 1	A	B	C	D
Réponse à la question 2	A	B	C	D
Réponse à la question 3	A	B	C	D
Réponse à la question 4	A	B	C	D
Réponse à la question 5	A	B	C	D
Réponse à la question 6	A	B	C	D

Thème A : types de base

Question A 1
Laquelle de ces affirmations concernant le codage UTF-8 des caractères est vraie ?
Réponses
A le codage UTF-8 est sur 7 bits
B le codage UTF-8 est sur 8 bits
C le codage UTF-8 est sur 1 à 4 octets
D le codage UTF-8 est sur 8 octets

Question A 2
Quelle est l'écriture décimale du nombre qui s'écrit 11,0101 en binaire ?

Réponses
A 3
B 3,0101
C 3,05
D 3,3125

Question A 3

On exécute le code suivant :

```
a = 2
b = 3
c = a ** b
d = c % b
```

Quelle est la valeur de d à la fin de l'exécution ?

Réponses
A 1
B 2
C 3
D 4

Question A 4
Comment s'écrit le nombre -42 en binaire, sur 8 bits, en complément à 2 ?

Réponses
A `-0010 1010`
B `1010 1011`
C `1101 0101`
D `1101 0110`

Question A 5

Quelle est l'écriture décimale de l'entier qui s'écrit 1010 en binaire ?

Réponses

A 5
B 10
C 20
D 22

Question A 6

Combien d'entiers positifs ou nuls (entiers non signés) peut-on représenter en machine sur 32 bits ?

Réponses

A $2^{32} - 1$
B 2^{32}
C 2×32
D 32^2

Thème B : types construits

Question B 1
On exécute le script suivant :

```
inventaire = {'pommes': 430, 'bananes': 312,
              'oranges' : 274, 'poires' : 137}

stock = 0
for fruit in inventaire.keys():
    if fruit != 'bananes':
        stock = stock + inventaire[fruit]
```

Que contient la variable `stock` à la fin de cette exécution ?

Réponses
A `{430, 274, 137}`
B `312`
C `841`
D `{ 'pommes', 'oranges', 'poires' }`

Question B 2
On définit `L = [[1,2,3,4,5],[6,7,8,9,10],[11,12,13,14,15]]`. Quelle est la valeur de `L[0][2]` ?

Réponses
A 2
B 3
C 11
D 12

Question B 3
Considérons le tableau suivant :

```
tableau = [[1,2],[3,4],[5,6]]
```

Quelle est la valeur de l'expression `tableau[2][1]` ?

Réponses
A 3
B 6
C `[3,4],[1,2]`
D `[5,6],[2,4]`

Question B 4
On a défini

```
repertoire = [   {'nom': 'Francette', 'poste': 412},
                 {'nom': 'Jeanne', 'poste': 222},
                 {'nom': 'Éric', 'poste': 231}       ]
```

Quelle expression permet d'accéder au poste d'Éric ?

Réponses

A `repertoire[2]['poste']`
B `repertoire['poste'][2]`
C `repertoire['Éric']['poste']`
D `repertoire['Éric']`

Question B 5

On définit : T = [[1,2,3], [4,5,6], [7,8,9]]
Laquelle des expressions suivantes a pour valeur 7 ?

Réponses

A `T[3,1]`
B `T[3][1]`
C `T[2,0]`
D `T[2][0]`

Question B 6

On exécute le code suivant :

```
t = [1,2,3,4,5,6,7,8,9]
v = [c for c in t if c%3 == 0]
```

Quelle est la valeur de la variable v à la fin de cette exécution ?

Réponses

A `18`
B `[1,4,7]`
C `[3,6,9]`
D `[1,2,3,4,5,6,7,8,9]`

Thème C : traitement de données en tables

Question C 1
On considère la table suivante :

```
t = [ {'type': 'marteau', 'prix': 17, 'quantité': 32},
      {'type': 'scie', 'prix': 24, 'quantité': 3},
      {'type': 'tournevis', 'prix': 8, 'quantité': 45} ]
```

Quelle expression permet d'obtenir la quantité de scies ?

Réponses
A `t[2]['quantité']`
B `t[1]['quantité']`
C `t['quantité'][1]`
D `t['scies']['quantité']`

Question C 2
Qu'est-ce que le format de fichier CSV ?

Réponses
A un format de fichier mis au point par Microsoft pour Excel
B un format de fichier pour décrire une base de données
C un format de fichier où les données sont séparées par un caractère tel qu'une virgule
D un format de fichier décrivant une page Web

Question C 3
On définit :

```
contacts = {  'Toto': 'toto@nsi.fr', 'Chloé': 'chloe@nsi.com',
              'Paul': 'paul@nsi.net', 'Clémence': 'clemence@nsi.org' }
```

Parmi les propositions suivantes, laquelle est exacte ?

Réponses
A `'Chloé'` est une **valeur** de la variable `contacts`
B `'Chloé'` est une **clé** de la variable `contacts`
C `'Chloé'` est un **attribut** de la variable `contacts`
D `'Chloé'` est un **champ** de la variable `contacts`

Question C 4
Quelle est la valeur de x après exécution du programme ci-dessous ?

```
t = [[3,4,5,1],[33,6,1,2]]
x = t[0][0]
for i in range(len(t)):
   for j in range(len(t[i])):
      if x < t[i][j]:
         x = t[i][j]
```

Réponses

A 3
B 5
C 6
D 33

Question C 5

On utilise habituellement un fichier d'extension csv pour quel type de données ?

Réponses

A des données structurées graphiquement
B des données sonores
C des données compressées
D des données structurées en tableau

Question C 6

On souhaite construire une table de 4 lignes de 3 éléments que l'on va remplir de 0. Quelle syntaxe Python utilisera-t-on ?

Réponses

A `[ [ 0 ] * 3 for i in range (4) ]`
B `for i in range (4) [ 0 ] * 3`
C `[ 0 ] * 3  for i in range (4)`
D `[ for i in range (4) [ 0 ] * 3 ]`

Thème D : interactions entre l'homme et la machine sur le Web

Question D 1
Après avoir tenté d'accéder à un site, le navigateur affiche : `403 Forbidden`.
Cela signifie que :
Réponses
A la connexion à Internet est défaillante
B le navigateur a refusé d'envoyer la requête
C le serveur a répondu par un code d'erreur
D le serveur n'a jamais répondu

Question D 2
Un site internet utilise une requête HTTP avec la méthode POST pour transmettre les données d'un formulaire.
Laquelle des affirmations suivantes est **incorrecte** ?
Réponses
A les données envoyées ne sont pas visibles
B il est possible de transmettre des données de type binaire
C les données transmises sont cryptées
D il n'y a pas de restriction de longueur pour les données transmises

Question D 3
Parmi GET et POST, quelle méthode d'envoi de formulaire crypte les informations envoyées au serveur ?

Réponses
A les deux : GET et POST
B GET seulement
C POST seulement
D aucune des deux

Question D 4
Dans un formulaire sur un page web, pour transmettre des données sécurisées comme un mot de passe ou un numéro de carte bancaire, il vaut mieux utiliser la méthode :

Réponses
A HEAD
B GET
C HTTPS
D POST

Question D 5
Comment s'appelle la méthode permettant de transmettre les variables en les faisant apparaître dans la barre d'adresse du navigateur ?

Réponses

A URL
B HEAD
C POST
D GET

Question D 6

Dans une page HTML se trouve le formulaire suivant :

```
<form method="........." action="traitement.html">
   <p>Nom : <input type="text" name="nom"></p>
   <p>Mot de passe : <input type="password" name="mdp"></p>
   <p><input type="submit" name="envoi" value="Envoyer"></p>
</form>
```

Par quoi faut-il remplacer les pointillés pour que les données du formulaire n'apparaissent pas dans l'URL au moment où l'utilisateur soumet le formulaire au serveur ?

Réponses

A GET
B POST
C SECRET
D HIDDEN

Thème E : architectures matérielles et systèmes d'exploitation

Question E 1
Quelle commande du shell Linux permet de renommer un fichier ?

Réponses
A `cp`
B `rm`
C `mv`
D `touch`

Question E 2
On cherche à connaître l'itinéraire vers une destination sur un réseau. On utilisera la commande :
Réponses
A ping
B traceroute
C ipconfig
D arp

Question E 3
Sachant que le répertoire courant contient les fichiers `fich.txt`, `mafich.txt` et `programme.py`, quel est le résultat de la commande `ls fich*` dans un shell Linux ?
Réponses
A `fich.txt  mafich.txt`
B `mafich.txt`
C `fich.txt`
D `programme.py`

Question E 4
Quelle commande permet de changer les droits d'accès d'un fichier ou d'un répertoire ?
Réponses
A `lsmod`
B `chmod`
C `chown`
D `pwd`

Question E 5
Dans une mémoire vive RAM, que peut-on faire ?

Réponses
A uniquement lire des données
B uniquement écrire des données
C lire et écrire des données
D lire des données même en cas de coupure de courant

Question E 6
Sous Unix, quelle commande permet de créer un nouveau répertoire ?

Réponses

A `mkdir`

B `echo`

C `ls`

D `rm`

Thème F : langages et programmation

Question F 1

T est un tableau de nombres entiers non vide. Que représente la valeur de s renvoyée par cette fonction ?

```
def mystere(T):
    s = 0
    for k in T:
        if k % 2 == 0:
            s = s+k
    return s
```

Réponses

A la somme des valeurs du tableau T
B la somme des valeurs positives du tableau T
C la somme des valeurs impaires du tableau T
D la somme des valeurs paires du tableau T

Question F 2

On définit la fonction :

```
def fib(n):
   t = [0] * n
   t[1] = 1
   for i in range(2,n):
      t[i] = t[i-1] + t[i-2]
   return t
```

Quelle est la valeur renvoyée par l'appel `fib(6)` ?

Réponses

A `[0, 1, 1, 2, 3]`
B `[0, 1, 1, 2, 3, 5]`
C `[0, 1, 1, 2, 3, 5, 8]`
D `[0, 1, 2, 3, 5, 8]`

Question F 3

On considère le code suivant :

```
if x < 4:
    x = x + 3
else:
    x = x - 3
```

Quelle construction élémentaire peut-on identifier ?

Réponses

A une boucle non bornée
B une structure conditionnelle
C une boucle bornée
D un appel de fonction

Question F 4

La fonction `ajoute(n,p)` codée ci-dessous en Python doit calculer la somme de tous les entiers compris entre n et p (n et p compris).
Par exemple, `ajoute(2,4)` doit renvoyer 2+3+4 = 9.

```
def ajoute(n,p):
   somme = 0
   for i in range(.........):   # ligne à modifier
      somme = somme + i
   return somme
```

Quelle est la bonne écriture de la ligne marquée à modifier ?

Réponses

A `for i in range(n,1,p):`
B `for i in range(n,p):`
C `for i in range(n,p+1):`
D `for i in range(n-1,p):`

Question F 5

On exécute le code suivant :

```
def f(t):
   n = len(t)
   for k in range(1,n):
      t[k] = t[k] + t[k-1]

L = [1, 3, 4, 5, 2]
f(L)
```

Quelle est la valeur de L après l'exécution de ce code ?

Réponses

A `[1, 3, 4, 5, 2]`
B `[1, 4, 7, 9, 7]`
C `[1, 4, 8, 13, 15]`
D `[3, 6, 10, 15, 17]`

Question F 6

On considère l'instruction suivante :

```
resultat = [0] * 7
```

Que contient la variable `resultat` après son exécution ?

Réponses

A `0`
B `[0]`
C `[[0], [0], [0], [0], [0], [0], [0]]`
D `[0, 0, 0, 0, 0, 0, 0]`

Thème G : algorithmique

Question G 1

L'algorithme suivant permet de calculer la somme des N premiers entiers, où N est un nombre entier donné :

```
i =0
somme =0
while i < N :
   i = i +1
   somme = somme + i
```

Un invariant de boucle de cet algorithme est le suivant :

Réponses

A somme = 0 + 1 + 2 + ... + i et i < N

B somme = 0 + 1 + 2 + ... + N et i < N

C somme = 0 + 1 + 2 + ... + i et i < N+1

D somme = 0 + 1 + 2 + ... + N et i < N+1

Question G 2

On exécute le script suivant :

```
for i in range(n):
   for j in range(i):
      print('NSI')
```

Combien de fois le mot NSI est-il affiché ?

Réponses

A n^2

B $(n+1)^2$

C $1+2+\cdots+(n-1)$

D $1+2+\cdots+(n-1)+n$

Question G 3

Quel code parmi les quatre proposés ci-dessous s'exécute-t-il en un temps linéaire en n (c'est-à-dire avec un temps d'exécution majoré par $A \times n + B$ où A et B sont deux constantes) ?

Réponses

A
```
for i in range(n//2):
   for j in range(i+1,n):
      print('hello')
```

B
```
for i in range(n):
   print('hello')
```

C
```
L = [ i+j for i in range(n) for j in range(n) ]
for x in L:
   print('hello')
```

D
```
for i in range(n//2):
   for j in range(n//2):
      print('hello')
```

Question G 4

On considère le code suivant, où n désigne un entier au moins égal à 2.

```
p = 1
while p < n:
   p = 2*p
```

Quel argument permet d'affirmer que son exécution termine à coup sûr ?

Réponses

A p est une puissance de 2

B toute boucle `while` termine

C les valeurs successives de p constituent une suite d'entiers positifs strictement croissante

D les valeurs successives de n − p constituent une suite d'entiers positifs strictement décroissante

Question G 5

Soit T le temps nécessaire pour trier, à l'aide de l'algorithme du tri par insertion, une liste de 1000 nombres entiers. Quel est l'ordre de grandeur du temps nécessaire, avec le même algorithme, pour trier une liste de 10 000 entiers, c'est-à-dire une liste dix fois plus grande ?

Réponses

A à peu près le même temps T

B environ $10 \times T$

C environ $100 \times T$

D environ T^2

Question G 6

À quelle catégorie appartient l'algorithme des k plus proches voisins ?

Réponses

A algorithmes de tri

B algorithmes gloutons

C algorithmes de recherche de chemins

D algorithmes de classification et d'apprentissage