Modèle CCYC : ©DNE

Nom de famille *(naissance)* **:**
(Suivi s'il y a lieu, du nom d'usage)

Prénom(s) :

N° candidat : **N° d'inscription :**

(Les numéros figurent sur la convocation.)

Liberté • Égalité • Fraternité
RÉPUBLIQUE FRANÇAISE

Né(e) le : / /

1.1

Évaluation

CLASSE : Première

VOIE : ☒ Générale ☐ Technologique ☐ Toutes voies (LV)

ENSEIGNEMENT : spécialité Numérique et Sciences Informatiques (NSI)

DURÉE DE L'ÉPREUVE : 02 h 00

Niveaux visés (LV) : LVA LVB

Axes de programme :

CALCULATRICE AUTORISÉE : ☐Oui ☒ Non

DICTIONNAIRE AUTORISÉ : ☐Oui ☒ Non

☒ Ce sujet contient des parties à rendre par le candidat avec sa copie. De ce fait, il ne peut être dupliqué et doit être imprimé pour chaque candidat afin d'assurer ensuite sa bonne numérisation.

☐ Ce sujet intègre des éléments en couleur. S'il est choisi par l'équipe pédagogique, il est nécessaire que chaque élève dispose d'une impression en couleur.

☐ Ce sujet contient des pièces jointes de type audio ou vidéo qu'il faudra télécharger et jouer le jour de l'épreuve.

Nombre total de pages : 19

L'épreuve consiste en 42 questions, rangées en 7 thèmes.
Le candidat gagne 1 point pour la réponse correcte et obtient un résultat nul pour une réponse fausse, une absence de réponse ou une réponse multiple.
Le résultat obtenu est transformé en note sur 20 selon la formule : nombre de points obtenus x 20/42.

Le candidat indique ses réponses aux questions en pages 3 et 4.
Seules les pages 1 à 4 sont rendues par le candidat à la fin de l'épreuve, pour être numérisées.
Les questions figurent sur les pages suivantes.

Modèle CCYC : ©DNE
Nom de famille *(naissance)* :
(Suivi s'il y a lieu, du nom d'usage)

Prénom(s) :

N° candidat : N° d'inscription :

(Les numéros figurent sur la convocation.)

Liberté • Égalité • Fraternité
RÉPUBLIQUE FRANÇAISE

Né(e) le : / /

1.1

Thème A : types de base

Réponse à la question 1	A	B	C	D
Réponse à la question 2	A	B	C	D
Réponse à la question 3	A	B	C	D
Réponse à la question 4	A	B	C	D
Réponse à la question 5	A	B	C	D
Réponse à la question 6	A	B	C	D

Thème B : types construits

Réponse à la question 1	A	B	C	D
Réponse à la question 2	A	B	C	D
Réponse à la question 3	A	B	C	D
Réponse à la question 4	A	B	C	D
Réponse à la question 5	A	B	C	D
Réponse à la question 6	A	B	C	D

Thème C : traitement de données en tables

Réponse à la question 1	A	B	C	D
Réponse à la question 2	A	B	C	D
Réponse à la question 3	A	B	C	D
Réponse à la question 4	A	B	C	D
Réponse à la question 5	A	B	C	D
Réponse à la question 6	A	B	C	D

Thème D : interactions entre l'homme et la machine sur le Web

Réponse à la question 1	A	B	C	D
Réponse à la question 2	A	B	C	D
Réponse à la question 3	A	B	C	D
Réponse à la question 4	A	B	C	D
Réponse à la question 5	A	B	C	D
Réponse à la question 6	A	B	C	D

Thème E : architectures matérielles et systèmes d'exploitation

Réponse à la question 1	A	B	C	D
Réponse à la question 2	A	B	C	D
Réponse à la question 3	A	B	C	D
Réponse à la question 4	A	B	C	D
Réponse à la question 5	A	B	C	D
Réponse à la question 6	A	B	C	D

Thème F : langages et programmation

Réponse à la question 1	A	B	C	D
Réponse à la question 2	A	B	C	D
Réponse à la question 3	A	B	C	D
Réponse à la question 4	A	B	C	D
Réponse à la question 5	A	B	C	D
Réponse à la question 6	A	B	C	D

Thème G : algorithmique

Réponse à la question 1	A	B	C	D
Réponse à la question 2	A	B	C	D
Réponse à la question 3	A	B	C	D
Réponse à la question 4	A	B	C	D
Réponse à la question 5	A	B	C	D
Réponse à la question 6	A	B	C	D

Thème A : types de base

Question A 1
Quelle est l'écriture binaire, en complément à 2 sur 8 bits, du nombre entier négatif –13 ?

Réponses
A `-0111 0010`
B `-0000 1101`
C `1111 0010`
D `1111 0011`

Question A 2
À quelle affectation sont équivalentes les instructions suivantes, où a, b sont des variables entières et c une variable booléenne ?

```
c = False
if a==b:
   c = True
if a > b+10:
   c = True
```

Réponses
A `c = (a==b) or (a > b+10)`
B `c = (a==b) and (a > b+10)`
C `c = not(a==b)`
D `c = not(a > b+10)`

Question A 3
Dans quel système de numération 3F5 représente-t-il un nombre entier ?

Réponses
A binaire (base 2)
B octal (base 8)
C décimal (base 10)
D hexadécimal (base 16)

Question A 4
n est un entier dont la représentation en base 2 est : `100 1011`.
Laquelle de ces affirmations est vraie ?
Réponses
A n est un entier pair plus grand que 128
B n est un entier impair plus grand que 128
C n est un entier pair plus petit que 128
D n est un entier impair plus petit que 128

Question A 5

Quelle est l'écriture décimale de l'entier positif dont l'écriture binaire est `00101001` ?

Réponses

A 25
B 41
C 81
D 101001

Question A 6

Pour quelles valeurs booléennes des variables `a`, `b` et `c` l'expression `(a or b) and (not c)` a-t-elle pour valeur `True` ?

Réponses

A `a = True  b = False  c = True`
B `a = True  b = False  c = False`
C `a = False  b = False  c = True`
D `a = False  b = True  c = True`

Thème B : types construits

Question B 1

La variable sequence contient une liste de lettres, éventuellement répétées, choisies parmi `'A'`, `'B'`, `'C'`, `'D'`.
On veut créer un dictionnaire `effectifs` associant à chaque lettre le nombre de fois qu'elle apparaît dans la liste sequence.
Par exemple si sequence contient `['A', 'B', 'B', 'D', 'B', 'A']`,
`effectifs` doit contenir `{'A':2, 'B':3, 'C':0, 'D':1}`.
Parmi les scripts suivants, lequel réalise cet objectif ?

Réponses

A

```
effectifs = {'A':0, 'B':0, 'C':0, 'D':0}
for lettre in sequence:
   effectifs[lettre] = effectifs[lettre] + 1
```

B

```
effectifs = {}
for lettre in sequence:
   effectifs[lettre] = effectifs[lettre] + 1
```

C

```
effectifs = {'A':0, 'B':0, 'C':0, 'D':0}
for lettre in effectifs.keys():
   effectifs[lettre] = len([lettre in effectifs])
```

D

```
effectifs = {}
for lettre in effectifs.keys():
   effectifs[lettre] = len([lettre in effectifs])
```

Question B 2

On considère le script suivant :

```
t = [2, 8, 9, 2]
t[2] = t[2] + 5
```

Quelle est la valeur de t à la fin de son exécution ?

Réponses

A `[2, 13, 9, 2]`
B `[2, 8, 14, 2]`
C `[7, 13, 14, 7]`
D `[7, 13, 9, 2]`

Question B 3

On définit `L = [[1,2,3,4,5],[6,7,8,9,10],[11,12,13,14,15]]`. Quelle est la valeur de `L[0][2]` ?

Réponses

A 2
B 3
C 11
D 12

Question B 4

On considère la liste de listes suivante :

```
tictactoe = [ ['X', 'O', 'O'],
              ['O', 'O', 'O'],
              ['O', 'O', 'X']  ]
```

Quelle instruction permet d'obtenir une diagonale de `'X'` ?

Réponses

A `tictactoe[3] = 'X'`
B `tictactoe[4] = 'X'`
C `tictactoe[1][1] = 'X'`
D `tictactoe[2][2] = 'X'`

Question B 5

On définit `L = [2,3,5,7,-4]`.
En demandant la valeur de `L[5]`, qu'obtient-on ?

Réponses

A `-4`
B 2
C 3
D une erreur

Question B 6

Que vaut l'expression `[ 2*k for k in range(5) ]` ?

Réponses

A `[0,2,4,6,8]`
B `[2,4,6,8,10]`
C `[1,2,4,8,16]`
D `[2,4,8,16,32]`

Thème C : traitement de données en tables

Question C 1
Soit la table de données suivante :

```
nom      prenom     date_naissance
Dupont   Pierre     17/05/1987
Dupond   Catherine  18/07/1981
Haddock  Archibald  23/04/1998
```

Quels sont les descripteurs de ce tableau ?

Réponses
A nom, prenom et date_naissance
B Dupont, Pierre et 17/05/1987
C Dupont, Dupond et Haddock
D il n'y en a pas

Question C 2
On utilise habituellement un fichier d'extension csv pour quel type de données ?
Réponses
A des données structurées graphiquement
B des données sonores
C des données compressées
D des données structurées en tableau

Question C 3
On exécute le script suivant :

```
a = [1, 2, 3]
b = [4, 5, 6]
c = a + b
```

Que contient la variable c à la fin de cette exécution ?

Réponses
A [5,7,9]
B [1,4,2,5,3,6]
C [1,2,3,4,5,6]
D [1,2,3,5,7,9]

Question C 4
On considère la table suivante :

```
t = [ {'type': 'marteau', 'prix': 17, 'quantité': 32},
      {'type': 'scie', 'prix': 24, 'quantité': 3},
      {'type': 'tournevis', 'prix': 8, 'quantité': 45} ]
```

Quelle expression permet d'obtenir la quantité de scies ?

Réponses
A t[2]['quantité']
B t[1]['quantité']

C `t['quantité'][1]`
D `t['scies']['quantité']`

Question C 5
On a défini deux tables de données :

```
data1 = [(‘Bruce’, ’Wayne’), (‘Chuck’, ‘Norris’), (‘Bruce’, ‘Lee’), (‘Clark’, ‘Kent’)]
data2 = [(‘Diana’, ’Prince’), (‘Chuck’, ‘Norris’), (‘Peter’, ‘Parker’)]
```

Quelle instruction permet de construire une table `data` regroupant l'ensemble des informations de `data1` et `data2` ?

Réponses
A `data = data1 + data2`
B `data == data1 + data2`
C `data = [element for element in data1 or data2]`
D `data = [data1] + [data2]`

Question C 6
On a défini :

```
mendeleiev = [['H','.','.','.','.','.','.','He'],
              ['Li','Be','B','C','N','O','Fl','Ne'],
              ['Na','Mg','Al','Si','P','S','Cl','Ar']]
```

Une erreur s'est glissée dans le tableau, car le symbole du Fluor est F et non Fl. Quelle instruction permet de rectifier ce tableau ?

Réponses
A `mendeleiev.append('F')`
B `mendeleiev[1][6] = 'F'`
C `mendeleiev[6][1] = 'F'`
D `mendeleiev[-1][-1] = 'F'`

Thème D : interactions entre l'homme et la machine sur le Web

Question D 1
Quelle est la machine qui va exécuter un programme JavaScript inclus dans une page HTML ?
Réponses
A la machine de l'utilisateur sur laquelle s'exécute le navigateur Web
B le serveur Web sur lequel est stockée la page HTML
C la machine de l'utilisateur ou du serveur, selon celle qui est la plus disponible
D la machine de l'utilisateur ou du serveur, suivant la confidentialité des données manipulées

Question D 2
Charles veut accéder à son forum favori. Il saisit son adresse (URL) sur son navigateur Web, qui lui affiche une erreur 404.
Quel cas de figure **n'explique pas** sa situation ?
Réponses
A une mise à jour du serveur qui héberge le forum
B une erreur de saisie de sa part
C une panne de sa connexion Internet
D un changement de titre du forum qu'il veut consulter

Question D 3
Par quoi commence l'URL d'une page Web sécurisée ?
Réponses
A `http`
B `https`
C `ftp`
D `smtp`

Question D 4
Les pages HTML sont affichées par …

Réponses
A le compilateur
B le serveur
C l'interpréteur
D le navigateur Web

Question D 5
Quelle méthode doit utiliser la requête envoyée au serveur lorsque vous entrez votre identifiant et votre mot de passe dans un formulaire sécurisé ?

Réponses
A `GET`
B `POST`
C `FORM`
D `SUBMIT`

Question D 6

Compléter le script ci-dessous :

```
<!DOCTYPE html>
<html>
        <head>
                <……>Ma page HTML</……>
        </head>
<html>
```

Réponses

A href
B title
C html
D aucune des propositions précédentes

Thème E : architectures matérielles et systèmes d'exploitation

Question E 1
Sous UNIX, que va réaliser la ligne de commande `cat file.txt` ?

Réponses
A rien du tout
B l'affichage du contenu du fichier `file.txt` dans la console
C la création d'un fichier `file.txt`
D la suppression du fichier `file.txt`

Question E 2
Dans la console Linux, quelle commande faut-il exécuter pour copier le fichier `test0.csv` en un nouveau fichier nommé `test1.csv` ?

Réponses
A `ls test0.cvs test1.csv`
B `cp test0.csv test1.csv`
C `cp test1.csv test0.csv`
D `mv test1.csv test0.csv`

Question E 3
Quelle commande du shell Linux permet de renommer un fichier ?

Réponses
A `cp`
B `rm`
C `mv`
D `touch`

Question E 4
Dans une machine sous Linux, dans le répertoire `Documents` se trouvent un répertoire `Final` ainsi qu'un répertoire `Initial` contenant deux fichiers `fichier1.txt` et `fichier2.txt`.
En étant dans le répertoire `Initial`, quel est l'effet de la commande `cp * ../Final` ?

Réponses
A se placer dans le répertoire `Final`
B déplacer dans le répertoire `Initial` les fichiers du répertoire `Final`
C copier dans le répertoire `Initial` les fichiers du répertoire `Final`
D copier dans le répertoire `Final` les fichiers du répertoire `Initial`

Question E 5
Quel est l'effet de la commande shell suivante ?

```
% cd ..
```

Réponses

A éjecter le CD
B copier le contenu du répertoire courant dans un répertoire caché
C changer le répertoire courant vers le répertoire supérieur
D supprimer le répertoire courant

Question E 6

Dans un terminal sous Linux, à quoi sert la commande `traceroute` ?

Réponses

A à afficher un itinéraire routier entre deux villes
B c'est un synonyme pour la commande `ping`
C à afficher le chemin suivi par des paquets à travers un protocole IP
D à suivre pas à pas l'exécution d'un programme

Thème F : langages et programmation

Question F 1
On a défini une liste L de nombres entiers.
Quelle est la valeur de la variable `m` à la fin de l'exécution du script suivant ?

```
m = L[0]
for j in range(len(L)):
   if m < L[j]:
      m = L[j]
```

Réponses
A la moyenne de la liste L
B le minimum de la liste L
C le maximum de la liste L
D la longueur de la liste L

Question F 2
Quel est le seul langage de programmation parmi les propositions suivantes ?

Réponses
A HTML
B CSS
C C++
D WEB

Question F 3
On considère la fonction ci-dessous :

```
def maFonction(c):
    if c <= 10:
        p = 12
    if c <= 18:
        p = 15
    if c <= 40:
        p = 19
    else:
        p = 20
    return p
```

Que renvoie `maFonction(18)` ?
Réponses
A 12
B 15
C 19
D 20

Question F 4

Soit n un entier naturel. Sa factorielle est le produit des nombres entiers strictement positifs qui sont plus petits ou égaux à n. Par exemple la factorielle de 4 vaut $1 \times 2 \times 3 \times 4 = 24$.
Quelle est la fonction correcte parmi les suivantes ?

Réponses

A
```
def factorielle(n):
    i = 0
    fact = 1
    while i <= n:
        fact = fact * i
        i = i + 1
    return fact
```

B
```
def factorielle(n):
    i = 1
    fact = 1
    while i < n:
        fact = fact * i
        i = i + 1
    return fact
```

C
```
def factorielle(n):
    i = 0
    fact = 1
    while i < n:
        i = i + 1
        fact = fact * i
    return fact
```

D
```
def factorielle(n):
    i = 0
    fact = 1
    while i <= n:
        i = i + 1
        fact = fact * i
    return fact
```

Question F 5

On considère le code suivant :

```
if x < 4:
    x = x + 3
else:
    x = x - 3
```

Quelle construction élémentaire peut-on identifier ?

Réponses

A une boucle non bornée
B une structure conditionnelle
C une boucle bornée
D un appel de fonction

Question F 6

Dans le programme suivant, la variable `A` contient un entier strictement positif. Quelle est la valeur numérique de la variable `i` en fin de programme ?

```
i = 0
while 2**i < A :
    i = i + 1
```

Que vaut la variable `i` à la fin de l'exécution ?

Réponses

A `A + 1`

B l'exposant de la plus grande puissance de 2 inférieure à `A`

C l'exposant de la plus petite puissance de 2 supérieure à `A`

D `A - 1`

Thème G : algorithmique

Question G 1
On considère la fonction suivante :

```
def f(x,L):
   i = 0
   j = len(L)-1
   while i<j:
      k = (i+j)//2
      if x <= L[k]:
         j = k
      else:
         i = k + 1
   return i
```

Cette fonction implémente :

Réponses
A le tri par insertion
B le tri par sélection
C la recherche dichotomique
D la recherche du plus proche voisin

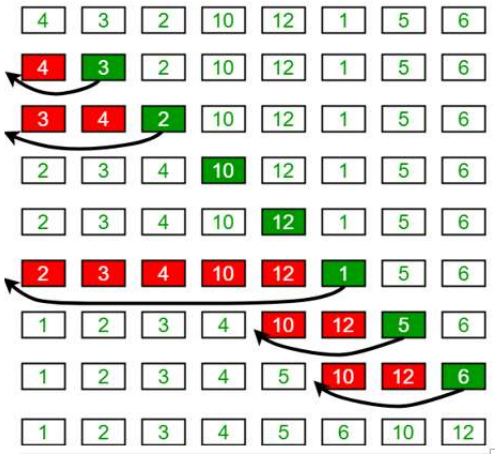

Question G 2
Au cours d'un tri de tableau, on observe les étapes suivantes :

Quel est l'algorithme qui a été utilisé ?

Réponses
A tri par sélection
B glouton
C tri par insertion
D dichotomique

Question G 3
Quelle est la complexité du tri par sélection ?

Réponses
A inconnue
B linéaire
C quadratique
D exponentielle

Question G 4
À la fin de l'exécution du code suivant, quelle sera la valeur de la variable `cpt` ?

```
a = 1
cpt = 20
while cpt > 8:
    a = 2*a
    cpt = cpt - 1
```

Réponses
A 0
B 7
C 8
D 9

Question G 5
Qu'effectue-t-on en lançant la commande suivante dans un terminal Linux :

```
mv /etc/professeur/fichier.conf /home/nsi/fichier.conf
```

Réponses
A un déplacement de fichier
B une copie de fichier
C un renommage de fichier
D un changement de répertoire

Question G 6
Quelle valeur permet de compléter l'affirmation suivante : « Le nombre d'opérations nécessaires pour rechercher un élément séquentiellement dans une liste de longueur n est de l'ordre de … » ?

Réponses
A 1
B n
C n^2
D n^3