Modèle CCYC : ©DNE

Nom de famille *(naissance)* **:**
(Suivi s'il y a lieu, du nom d'usage)

Prénom(s) :

N° candidat : **N° d'inscription :**

(Les numéros figurent sur la convocation.)

Liberté • Égalité • Fraternité
RÉPUBLIQUE FRANÇAISE

Né(e) le : / /

1.1

Évaluation

CLASSE : Première

VOIE : ☒ Générale ☐ Technologique ☐ Toutes voies (LV)

ENSEIGNEMENT : spécialité Numérique et Sciences Informatiques (NSI)

DURÉE DE L'ÉPREUVE : 02 h 00

Niveaux visés (LV) : LVA LVB

Axes de programme :

CALCULATRICE AUTORISÉE : ☐Oui ☒ Non

DICTIONNAIRE AUTORISÉ : ☐Oui ☒ Non

☒ Ce sujet contient des parties à rendre par le candidat avec sa copie. De ce fait, il ne peut être dupliqué et doit être imprimé pour chaque candidat afin d'assurer ensuite sa bonne numérisation.

☐ Ce sujet intègre des éléments en couleur. S'il est choisi par l'équipe pédagogique, il est nécessaire que chaque élève dispose d'une impression en couleur.

☐ Ce sujet contient des pièces jointes de type audio ou vidéo qu'il faudra télécharger et jouer le jour de l'épreuve.

Nombre total de pages : 18

L'épreuve consiste en 42 questions, rangées en 7 thèmes.
Le candidat gagne 1 point pour la réponse correcte et obtient un résultat nul pour une réponse fausse, une absence de réponse ou une réponse multiple.
Le résultat obtenu est transformé en note sur 20 selon la formule : nombre de points obtenus x 20/42.

Le candidat indique ses réponses aux questions en pages 3 et 4.
Seules les pages 1 à 4 sont rendues par le candidat à la fin de l'épreuve, pour être numérisées.
Les questions figurent sur les pages suivantes.

Modèle CCYC : ©DNE

Nom de famille *(naissance)* **:**
(Suivi s'il y a lieu, du nom d'usage)

Prénom(s) :

N° candidat : **N° d'inscription :**

(Les numéros figurent sur la convocation.)

Liberté • Égalité • Fraternité
RÉPUBLIQUE FRANÇAISE

Né(e) le : / /

1.1

Thème A : types de base

Réponse à la question 1	A	B	C	D
Réponse à la question 2	A	B	C	D
Réponse à la question 3	A	B	C	D
Réponse à la question 4	A	B	C	D
Réponse à la question 5	A	B	C	D
Réponse à la question 6	A	B	C	D

Thème B : types construits

Réponse à la question 1	A	B	C	D
Réponse à la question 2	A	B	C	D
Réponse à la question 3	A	B	C	D
Réponse à la question 4	A	B	C	D
Réponse à la question 5	A	B	C	D
Réponse à la question 6	A	B	C	D

Thème C : traitement de données en tables

Réponse à la question 1	A	B	C	D
Réponse à la question 2	A	B	C	D
Réponse à la question 3	A	B	C	D
Réponse à la question 4	A	B	C	D
Réponse à la question 5	A	B	C	D
Réponse à la question 6	A	B	C	D

Thème D : interactions entre l'homme et la machine sur le Web

Réponse à la question 1	A	B	C	D
Réponse à la question 2	A	B	C	D
Réponse à la question 3	A	B	C	D
Réponse à la question 4	A	B	C	D
Réponse à la question 5	A	B	C	D
Réponse à la question 6	A	B	C	D

Thème E : architectures matérielles et systèmes d'exploitation

Réponse à la question 1	A	B	C	D
Réponse à la question 2	A	B	C	D
Réponse à la question 3	A	B	C	D
Réponse à la question 4	A	B	C	D
Réponse à la question 5	A	B	C	D
Réponse à la question 6	A	B	C	D

Thème F : langages et programmation

Réponse à la question 1	A	B	C	D
Réponse à la question 2	A	B	C	D
Réponse à la question 3	A	B	C	D
Réponse à la question 4	A	B	C	D
Réponse à la question 5	A	B	C	D
Réponse à la question 6	A	B	C	D

Thème G : algorithmique

Réponse à la question 1	A	B	C	D
Réponse à la question 2	A	B	C	D
Réponse à la question 3	A	B	C	D
Réponse à la question 4	A	B	C	D
Réponse à la question 5	A	B	C	D
Réponse à la question 6	A	B	C	D

Thème A : types de base

Question A 1
Quelle est la représentation en binaire signé en complément à 2 de l'entier $(-1)_{10}$ sur un octet ?

Réponses
A `1000 0000`
B `1000 0001`
C `1111 1110`
D `1111 1111`

Question A 2
On considère les nombres dont l'écriture en base 16 (en hexadécimal) sont de la forme suivante : un 1 suivi de 0 en nombre quelconque, comme 1, 10, 100, 1000 etc.
Tous ces nombres sont exactement :
Réponses
A les puissances de 2
B les puissances de 8
C les puissances de 10
D les puissances de 16

Question A 3
Parmi les quatre propositions, quelle est celle qui correspond au résultat de la soustraction en écriture hexadécimale `CD8FA + 9FF81`?
Réponses
A 6E87B
B 6D88B
C 16D88B
D 16E87B

Question A 4
Combien d'entiers positifs ou nuls (entiers non signés) peut-on représenter en machine sur 32 bits ?

Réponses
A $2^{32} - 1$
B 2^{32}
C 2×32
D 32^2

Question A 5

Quelle est l'écriture binaire de 199 ?

Réponses

A `1111 1001`
B `1100 0111`
C `1100 1110`
D `0111 0111`

Question A 6

On exécute le code suivant :

```
a = 2
b = 3
c = a ** b
d = c % b
```

Quelle est la valeur de d à la fin de l'exécution ?

Réponses

A 1
B 2
C 3
D 4

Thème B : types construits

Question B 1
On a défini : `T = [[1,2,3], [4,5,6], [7,8,9]]`.
Quelle expression parmi les suivantes a pour valeur le nombre 8 ?

Réponses
A `T[1,2]`
B `T[1][2]`
C `T[2,1]`
D `T[2][1]`

Question B 2
Quelle affectation permet de donner à L la valeur `[1,9,25,49,81]` ?

Réponses
A `L = [i*2 for i in range(9) if i%2 == 0]`
B `L = [i**2 for i in range(10) if i%2 == 0]`
C `L = [i**2 for i in range(10) if i%2 == 1]`
D `L = [i**2 for i in range(10) if i//2 == 1]`

Question B 3
On considère le script suivant :

```
t = [2, 8, 9, 2]
t[2] = t[2] + 5
```

Quelle est la valeur de t à la fin de son exécution ?

Réponses
A `[2, 13, 9, 2]`
B `[2, 8, 14, 2]`
C `[7, 13, 14, 7]`
D `[7, 13, 9, 2]`

Question B 4
On définit ainsi le tableau `t = [[1,5,7], [8,4,2], [3,9,6]]`
Quel jeu d'indices permet d'obtenir l'élément "9" de ce tableau ?

Réponses
A `t[3][2]`
B `t[2][3]`
C `t[1][2]`
D `t[2][1]`

Question B 5
On définit en Python la fonction suivante :

```
def f(L):
    S = []
    for i in range(len(L)-1):
```

```
        S.append(L[i] + L[i+1])
    return S
```

Quelle est la liste renvoyée par `f([1, 2, 3, 4, 5, 6])` ?

Réponses

A `[3, 5, 7, 9, 11, 13]`

B `[1, 3, 5, 7, 9, 11]`

C `[3, 5, 7, 9, 11]`

D cet appel de fonction déclenche un message d'erreur

Question B 6

On considère la liste de listes suivante :

```
tictactoe = [ ['X', 'O', 'O'],
              ['O', 'O', 'O'],
              ['O', 'O', 'X']  ]
```

Quelle instruction permet d'obtenir une diagonale de `'X'` ?

Réponses

A `tictactoe[3] = 'X'`

B `tictactoe[4] = 'X'`

C `tictactoe[1][1] = 'X'`

D `tictactoe[2][2] = 'X'`

Thème C : traitement de données en tables

Question C 1

On a défini :

```
mendeleiev = [['H','.','.','.','.','.','.','He'],
              ['Li','Be','B','C','N','O','Fl','Ne'],
              ['Na','Mg','Al','Si','P','S','Cl','Ar']]
```

Comment construire la liste des gaz rares, c'est-à-dire la liste des éléments de la dernière colonne ?

Réponses

A gaz_rares = [periode[7] for periode in mendeleiev]
B gaz_rares = [periode for periode in mendeleiev[7]]
C gaz_rares = [periode for periode[7] in mendeleiev]
D gaz_rares = [periode[8] for periode in mendeleiev]

Question C 2

On considère la liste de p-uplets suivante :

```
table = [  ('Grace', 'Hopper', 'F', 1906),
           ('Tim', 'Berners-Lee', 'H', 1955),
           ('Ada', 'Lovelace', 'F', 1815),
           ('Alan', 'Turing', 'H', 1912)     ]
```

où chaque p-uplet représente un informaticien ou une informaticienne célèbre ; le premier élément est son prénom, le deuxième élément son nom, le troisième élément son sexe (‘H’ pour un homme, ‘F’ pour une femme) et le quatrième élément son année de naissance (un nombre entier entre 1000 et 2000).
On définit une fonction :

```
def fonctionMystere(table):
   mystere = []
   for ligne in table:
      if ligne[2] == 'F':
         mystere.append(ligne[1])
   return mystere
```

Que vaut `fonctionMystere(table)`?

Réponses

A [‘Grace’, ‘Ada’]
B [('Grace', 'Hopper', 'F', 1906), ('Ada', 'Lovelace', 'F', 1815)]
C [‘Hopper’, ’Lovelace’]
D []

Question C 3

Laquelle de ces affirmations est vraie ?

Réponses

A on peut ouvrir un fichier CSV à l'aide d'un tableur
B un fichier CSV permet de gérer l'apparence du code dans l'éditeur
C un fichier CSV permet de gérer l'apparence d'une page HTML
D un fichier CSV contient un programme à compiler

Question C 4

On utilise habituellement un fichier d'extension csv pour quel type de données ?

Réponses

A des données structurées graphiquement
B des données sonores
C des données compressées
D des données structurées en tableau

Question C 5

Qu'est-ce qu'un fichier CSV ?

Réponses

A une librairie Python permettant l'affichage des images
B un utilitaire de traitement d'image
C un format d'image
D un format de données

Question C 6

On considère une table de données <films> qui est une liste de dictionnaires "Titre", "Réalisateur","Date".
Un enregistrement de la table contient un titre de film, le nom de son réalisateur et l'année de sortie du film.

```
films = [{"Titre": "ET", "Réalisateur": "Spielberg", "Date": 1982},
        {"Titre": "Ready Player One", "Réalisateur": "Spielberg", "Date": 2018},
        {"Titre": "The Artist", "Réalisateur": "Hazanavicius", "Date": 2011},
        ...]
```

On souhaite obtenir la liste des films réalisés par "Spielberg" ou par "Hazanavicius" depuis l'année 2000.
Quelle doit être la condition utilisée pour sélectionner les enregistrements correspondants, lors du parcours de la table ?

Réponses

A
```
(film["Réalisateur"] == "Spielberg" or film["Réalisateur"] ==  "Hazanavicius")
   and film["Date"] >= 2000
```

B
```
film["Réalisateur"] == "Spielberg" and film["Réalisateur"] == "Hazanavicius"
   and film["Date"] >= 2000
```

C
```
film["Réalisateur"] == "Spielberg" or film["Réalisateur"] == "Hazanavicius"
   or film["Date"] >= 2000
```

D
```
(film["Réalisateur"] == "Spielberg" and film["Réalisateur"] == "Hazanavicius")
   or film["Date"] >= 2000
```

Thème D : interactions entre l'homme et la machine sur le Web

Question D 1
En HTML, qu'est-ce que la balise <a> ?

Réponses
A Une balise de formulaire
B Une balise d'en-tête
C Une balise de lien ou d'ancre
D Une balise de tableau

Question D 2
Voici un extrait d'une page HTML :

```
<script>
   function sommeNombres(formulaire) {
      var somme = formulaire.n1.value + formulaire.n2.value;
      console.log(somme);
   }
</script>

<form>
   Nombre 1 : <input name="n1" value="30">  <br>
   Nombre 2 : <input name="n2" value="10">  <br>
   <input type="button" value="Somme" onclick="sommeNombres(this.form)">
</form>
```

Quand l'utilisateur clique sur le bouton `Somme`, le calcul de la fonction `sommeNombres()` se fait :
Réponses
A uniquement dans le navigateur
B uniquement sur le serveur qui héberge la page
C à la fois dans le navigateur et sur le serveur
D si le calcul est complexe, le navigateur demande au serveur de faire le calcul

Question D 3
Quelle méthode doit utiliser la requête envoyée au serveur lorsque vous entrez votre identifiant et votre mot de passe dans un formulaire sécurisé ?

Réponses
A `GET`
B `POST`
C `FORM`
D `SUBMIT`

Question D 4

Quelle URL parmi les suivantes témoigne que l'échange entre le navigateur et le serveur est chiffré ?

Réponses

A `http://www.mabanque.com/`

B `http://www.mabanque.fr/`

C `https://www.mabanque.fr/`

D `http://secure.mabanque.fr/`

Question D 5

Lors de la consultation d'une page HTML, contenant un bouton dans lequel on ajoute l'attribut suivant, que se passe-t-il quand on clique sur ce bouton ?

```
<button onclick="this.style.color='red'">
```

Réponses

A le pointeur de souris devient rouge lorsqu'il arrive sur le bouton

B le texte du bouton devient rouge

C le texte du bouton est remplacé par le mot "red"

D le texte de la page passe en rouge

Question D 6

Quel langage est interprété ou exécuté côté serveur ?

Réponses

A JavaScript

B PHP

C HTML

D CSS

Thème E : architectures matérielles et systèmes d'exploitation

Question E 1
Que peut-on dire du système de fichier, suite à l'exécution des commandes suivantes ?

```
% cd
% ls
Documents  Images  Videos  help.txt  tutorial.txt  script.py
% mv *.txt Documents
```

Réponses
A L'utilisateur `Documents` a pris possession des fichiers `help.txt` et `tutorial.txt`
B Le répertoire `/Documents` contient maintenant les fichiers `help.txt` et `tutorial.txt`
C Le répertoire `Documents` du répertoire de l'utilisateur contient maintenant les fichiers `help.txt` et `tutorial.txt`
D `script.py` a été exécuté et a déplacé les fichiers textes

Question E 2
Lequel de ces objets n'est pas un périphérique ?
Réponses
A le clavier
B une clé USB
C la carte graphique
D la carte mère

Question E 3
La commande suivante vient d'être exécutée en ligne de commande sous Linux :

```
cp /users/luc/interro.txt ./
```

Que réalise cette commande ?

Réponses
A copie du fichier `users` vers le répertoire `luc`
B copie du fichier `interro.txt` vers le répertoire `luc`
C copie du fichier `interro.txt` vers le répertoire courant
D copie du fichier `interro.txt` vers le répertoire `users`

Question E 4
Sous Linux, dans quel but utilise-t-on la commande `ls` ?

Réponses
A pour afficher le chemin vers le répertoire courant
B pour afficher les noms de fichiers et répertoires du répertoire courant
C pour effacer un fichier
D pour copier un fichier

Question E 5
Dans l'architecture générale de Von Neumann, la partie qui a pour rôle d'effectuer les opérations de base est :

Réponses
A l'unité de contrôle

B la mémoire
C l'unité arithmétique et logique
D les dispositifs d'entrée-sortie

Question E 6
Parmi les commandes suivantes, laquelle permet à n'importe quel utilisateur d'exécuter le fichier appelé `jeu` ?

Réponses
A `chmod u+x jeu`
B `chmod u+rwx jeu`
C `chmod a+x jeu`
D `chmod a-x jeu`

Thème F : langages et programmation

Question F 1

n étant un entier strictement positif, la fonction suivante calcule sa factorielle, c'est-à-dire le produit $1 \times 2 \times 3 \times \cdots \times (n-1) \times n$. Comment faut-il écrire la ligne en pointillés ci-dessous pour ce faire ?

```
def factorielle(n):
   f = 1
   .........
      f = f * i
   return f
```

Réponses

A `for i in range(1,n):`
B `for i in range(n+1):`
C `for i in range(0,n):`
D `for i in range(1,n+1):`

Question F 2

On définit la fonction suivante :

```
def f(x,y,z):
   if x+y == z:
      return True
   else:
      return False
```

Quel type de paramètres est-il déconseillé d'utiliser avec cette fonction ?

Réponses

A les entiers
B les chaînes de caractères
C les flottants
D les tableaux

Question F 3

La documentation de la fonction `floor` de la bibliothèque `math` est :

```
floor(x)
Return the floor of x as an Integral. This is the largest integer <= x.
```

Que vaut `floor(-2.2)` ?

Réponses

A – 2
B – 3
C on obtient une erreur, car –2.2 n'est pas un entier
D 2.2

Question F 4

On définit la fonction suivante :

```
def f(x,y):
   x = x + y
```

```
    y = x - y
    x = x - y
    return (x,y)
```

Quel est la valeur renvoyée par l'appel `f(2019,2020)` ?

Réponses

A `(2019,2019)`
B `(2019,2020)`
C `(2020,2019)`
D `(2020,2020)`

Question F 5

Quelle est la valeur de la variable b à la fin de l'exécution du script suivant ?

```
a = 3
b = 6
if a > 5 or b != 3:
   b = 4
else:
   b = 2
```

Réponses

A 2
B 4
C 5
D 6

Question F 6

Lequel des langages suivants n'est pas un langage de programmation :

Réponses

A PHP
B Javascript
C HTML
D Python

Thème G : algorithmique

Question G 1
Un algorithme de recherche dichotomique dans une liste triée de taille n nécessite, dans le pire des cas, exactement k comparaisons.
Combien cet algorithme va-t-il utiliser, dans le pire des cas, de comparaisons sur une liste de taille $2n$?

Réponses
A k
B $k+1$
C $2k$
D $2k+1$

Question G 2
Un algorithme de tri d'une liste d'entiers est implémenté de la façon suivante :

```
def trier(L) :
   for i in range(len(L)):
      indice_min = i
      for j in range(i+1, len(L)):
         if L[j] < L[indice_min] :
            indice_min = j
      L[i], L[indice_min] = L[indice_min], L[i]
      # ligne de commentaire où une des 4 propositions est vraie
   return L
```

Parmi les propositions suivantes, laquelle reste vraie à chaque itération de la boucle, à l'endroit indiqué ci-dessus en commentaire?
Réponses
A la sous-liste `L[0:i+1]` contient les `i` plus grandes valeurs de L triées par ordre décroissant
B la sous-liste `L[0:i+1]` contient les `i` plus grandes valeurs de L triées par ordre croissant
C la sous-liste `L[0:i+1]` contient les `i` plus petites valeurs de L triées par ordre décroissant
D la sous-liste `L[0:i+1]` contient les `i` plus petites valeurs de L triées par ordre croissant

Question G 3
On définit la fonction suivante :

```
def traitement(liste) :
   m = liste[0]
   for i in range (len(liste)) :
      if liste[i] > m:
         m = liste[i]
   return m
```

Que vaut `traitement([-2,5,6,-10,35])` ?
Réponses
A None
B `-10`
C `-6`
D `35`

Question G 4
On conçoit un algorithme permettant de déterminer la valeur maximale parmi une liste quelconque de valeurs comparables.
Pour une liste de 100 valeurs, le nombre minimal de comparaisons que doit effectuer cet algorithme est :
Réponses
A 7
B 99
C 200
D 10000

Question G 5
Qu'affiche le programme suivant :

```
a = 3
b = 4
if a > b and a == 3:
    print('vert')
if a > b and b == 4:
    print('rouge')
if a == 4 or b > a:
    print('bleu')
if a == 3 or a < b:
    print('jaune')
```

Réponses
A
```
vert
rouge
```
B
```
bleu
jaune
```
C
```
bleu
```
D
```
vert
Jaune
```

Question G 6
Un algorithme est dit glouton si :
Réponses
A Il consomme énormément de mémoire
B Il contient de nombreuses lignes de code
C Il s’inspire de la méthode de John Elwood Glouton
D Il fait à chaque étape le choix localement optimum