Modèle CCYC : ©DNE

Nom de famille *(naissance)* :
(Suivi s'il y a lieu, du nom d'usage)

Prénom(s) :

N° candidat : N° d'inscription :

(Les numéros figurent sur la convocation.)

Liberté • Égalité • Fraternité
RÉPUBLIQUE FRANÇAISE

Né(e) le : / /

1.1

Évaluation

CLASSE : Première

VOIE : ☒ Générale ☐ Technologique ☐ Toutes voies (LV)

ENSEIGNEMENT : spécialité Numérique et Sciences Informatiques (NSI)

DURÉE DE L'ÉPREUVE : 02 h 00

Niveaux visés (LV) : LVA LVB

Axes de programme :

CALCULATRICE AUTORISÉE : ☐Oui ☒ Non

DICTIONNAIRE AUTORISÉ : ☐Oui ☒ Non

☒ Ce sujet contient des parties à rendre par le candidat avec sa copie. De ce fait, il ne peut être dupliqué et doit être imprimé pour chaque candidat afin d'assurer ensuite sa bonne numérisation.

☐ Ce sujet intègre des éléments en couleur. S'il est choisi par l'équipe pédagogique, il est nécessaire que chaque élève dispose d'une impression en couleur.

☐ Ce sujet contient des pièces jointes de type audio ou vidéo qu'il faudra télécharger et jouer le jour de l'épreuve.

Nombre total de pages : 19

L'épreuve consiste en 42 questions, rangées en 7 thèmes.
Le candidat gagne 1 point pour la réponse correcte et obtient un résultat nul pour une réponse fausse, une absence de réponse ou une réponse multiple.
Le résultat obtenu est transformé en note sur 20 selon la formule : nombre de points obtenus x 20/42.

Le candidat indique ses réponses aux questions en pages 3 et 4.
Seules les pages 1 à 4 sont rendues par le candidat à la fin de l'épreuve, pour être numérisées.
Les questions figurent sur les pages suivantes.

Modèle CCYC : ©DNE

Nom de famille *(naissance)* **:**
(Suivi s'il y a lieu, du nom d'usage)

Prénom(s) :

N° candidat : **N° d'inscription :**

(Les numéros figurent sur la convocation.)

Liberté • Égalité • Fraternité
RÉPUBLIQUE FRANÇAISE

Né(e) le : / /

1.1

Thème A : types de base

Réponse à la question 1	A	B	C	D
Réponse à la question 2	A	B	C	D
Réponse à la question 3	A	B	C	D
Réponse à la question 4	A	B	C	D
Réponse à la question 5	A	B	C	D
Réponse à la question 6	A	B	C	D

Thème B : types construits

Réponse à la question 1	A	B	C	D
Réponse à la question 2	A	B	C	D
Réponse à la question 3	A	B	C	D
Réponse à la question 4	A	B	C	D
Réponse à la question 5	A	B	C	D
Réponse à la question 6	A	B	C	D

Thème C : traitement de données en tables

Réponse à la question 1	A	B	C	D
Réponse à la question 2	A	B	C	D
Réponse à la question 3	A	B	C	D
Réponse à la question 4	A	B	C	D
Réponse à la question 5	A	B	C	D
Réponse à la question 6	A	B	C	D

Thème D : interactions entre l'homme et la machine sur le Web

Réponse à la question 1	A	B	C	D
Réponse à la question 2	A	B	C	D
Réponse à la question 3	A	B	C	D
Réponse à la question 4	A	B	C	D
Réponse à la question 5	A	B	C	D
Réponse à la question 6	A	B	C	D

Thème E : architectures matérielles et systèmes d'exploitation

Réponse à la question 1	A	B	C	D
Réponse à la question 2	A	B	C	D
Réponse à la question 3	A	B	C	D
Réponse à la question 4	A	B	C	D
Réponse à la question 5	A	B	C	D
Réponse à la question 6	A	B	C	D

Thème F : langages et programmation

Réponse à la question 1	A	B	C	D
Réponse à la question 2	A	B	C	D
Réponse à la question 3	A	B	C	D
Réponse à la question 4	A	B	C	D
Réponse à la question 5	A	B	C	D
Réponse à la question 6	A	B	C	D

Thème G : algorithmique

Réponse à la question 1	A	B	C	D
Réponse à la question 2	A	B	C	D
Réponse à la question 3	A	B	C	D
Réponse à la question 4	A	B	C	D
Réponse à la question 5	A	B	C	D
Réponse à la question 6	A	B	C	D

Thème A : types de base

Question A 1
On considère deux entiers positifs codés sur 8 bits.
Quel est au maximum le nombre de bits nécessaire pour coder le produit de ces deux entiers ?

Réponses
A 8
B 16
C 32
D 64

Question A 2
Deux entiers positifs ont pour écriture en base 16 : `A7` et `84`.
Quelle est l'écriture en base 16 de leur somme ?
Réponses
A `1811`
B `12B`
C `13A`
D `A784`

Question A 3
Parmi les quatre propositions, quelle est celle qui correspond au résultat de l'addition en écriture hexadécimale `7B692 + 4C81E`?
Réponses
A `C8EB0`
B `C5EB0`
C `C7EC0`
D `C7EB0`

Question A 4
Quel est l'entier positif dont la représentation binaire est `0100 1001` ?

Réponses
A 43
B 73
C 80
D 111

Question A 5
Parmi les quatre expressions suivantes, laquelle s'évalue en `True` ?

Réponses

A `False and (True and False)`
B `False or (True and False)`
C `True and (True and False)`
D `True or (True and False)`

Question A 6
Quel est le résultat de l'addition binaire `0010 0110 + 1000 1110` ?
Réponses
A 1010 1110
B 0000 0110
C 1011 0100
D 0101 0001

Thème B : types construits

Question B 1
On définit ainsi une liste P :

```
P = [ {"nom":"Turing","prénom":"Alan","âge":28},
      {"nom":"Lovelace","prénom":"Ada","âge":27} ]
```

Comment accéder à la chaîne de caractères `"Alan"` ?

Réponses

A `P[0]`
B `P[1]`
C `P[0]["prénom"]`
D `P[1]["prénom"]`

Question B 2
On considère la liste de listes suivante :

```
tictactoe = [ ['X', 'O', 'O'],
              ['O', 'O', 'O'],
              ['O', 'O', 'X']  ]
```

Quelle instruction permet d'obtenir une diagonale de `'X'` ?

Réponses

A `tictactoe[3] = 'X'`
B `tictactoe[4] = 'X'`
C `tictactoe[1][1] = 'X'`
D `tictactoe[2][2] = 'X'`

Question B 3
On définit en Python la fonction suivante :

```
def f(L):
   S = []
   for i in range(len(L)-1):
      S.append(L[i] + L[i+1])
   return S
```

Quelle est la liste renvoyée par `f([1, 2, 3, 4, 5, 6])` ?

Réponses

A `[3, 5, 7, 9, 11, 13]`
B `[1, 3, 5, 7, 9, 11]`
C `[3, 5, 7, 9, 11]`
D cet appel de fonction déclenche un message d'erreur

Question B 4
Quelle expression permet d'accéder à la valeur `'hello'` après qu'on a défini

```
L = [['a','b','c'],['bonjour','hello']]
```

Réponses

A `L[5]`
B `L[1][1]`
C `L[2][2]`
D `L['hello']`

Question B 5

`t1` est un tableau à n lignes et n colonnes. On souhaite remplir un tableau `t2` de mêmes dimensions que `t1` avec les contraintes suivantes : les lignes de `t2` sont les colonnes de `t1` et les colonnes de `t2` sont les lignes de `t1`.
Par quelle instruction faut-il remplacer la ligne en pointillées du code suivant ?

```
for i in range(n):
   for j in range(n):
      ......
```

Réponses

A `t1[i][j] = t2[j][i]`
B `t2[j][i] = t1[j][i]`
C `t1[j][i] = t2[i][j]`
D `t2[i][j] = t1[j][i]`

Question B 6

Quel est le type de l'expression f(4) si la fonction f est définie par :

```
def f(x):
   return (x, x**2)
```

Réponses

A un entier
B un flottant
C une liste
D un tuple

Thème C : traitement de données en tables

Question C 1

Quelle expression Python permet d'accéder au numéro de téléphone de Tournesol, sachant que le répertoire a été défini par l'affectation suivante :

```
repertoire = [{'nom': 'Dupont', 'tel': '5234'},
              {'nom': 'Tournesol', 'tel': '5248'}, {'nom': 'Dupond', 'tel': '3452'}]
```

Réponses

A `repertoire['Tournesol']`
B `repertoire['tel'][1]`
C `repertoire[1]['tel']`
D `repertoire['Tournesol'][tel]`

Question C 2

Laquelle de ces affirmations est vraie ?

Réponses

A on ne peut accéder au contenu d'un fichier CSV que par l'intermédiaire d'un programme Python
B CSV est un format de chiffrement des données
C le format CSV a été conçu pour assurer la confidentialité d'une partie du code d'un programme
D les fichiers CSV sont composés de données séparées par des caractères comme des virgules

Question C 3

Laquelle de ces listes de chaînes de caractères est triée en ordre croissant ?

Réponses

A `["112", "19", "27", "45", "8"]`
B `["8", "19", "27", "45", "112"]`
C `["8", "112", "19", "27", "45"]`
D `["19", "112", "27", "45", "8"]`

Question C 4

On définit ainsi une liste `t` :

```
t = [ {'id':1, 'age':23, 'sejour':'PEKIN'},
      {'id':2, 'age':27, 'sejour':'ISTANBUL'},
      {'id':3, 'age':53, 'sejour':'LONDRES'},
      {'id':4, 'age':41, 'sejour':'ISTANBUL'},
      {'id':5, 'age':62, 'sejour':'RIO'},
      {'id':6, 'age':28, 'sejour':'ALGER'}]
```

Quelle affirmation est correcte ?

Réponses

A `t` est une liste de listes
B `t` est une liste de dictionnaires
C `t` est un dictionnaire de listes
D `t` est une liste de tuples

Question C 5

Parmi les extensions suivantes, laquelle caractérise un fichier contenant des données que l'on peut associer à un tableau de pixels ?

Réponses

A pdf
B xls
C png
D exe

Question C 6

Quelle est la valeur de la variable `table` après exécution du programme Python suivant ?

```
table = [12, 43, 6, 22, 37]
for i in range(len(table) - 1):
    if table[i] > table[i+1]:
        table[i], table[i+1] = table[i+1], table[i]
```

Réponses

A `[6, 12, 22, 37, 43]`
B `[12, 6, 22, 37, 43]`
C `[43, 12, 22, 37, 6]`
D `[43, 37, 22, 12, 6]`

Thème D : interactions entre l'homme et la machine sur le Web

Question D 1
Quel code d'erreur renvoie un serveur Web, lorsque la ressource demandée par une requête n'existe pas ?

Réponses
A 100
B 200
C 404
D 504

Question D 2
Pour créer un lien vers la page d'accueil de Wikipédia, que devra-t-on écrire dans une page Web ?
Réponses
A `<a target="http://fr.wikipedia.org">Wikipédia</a>`
B `<a href="http://fr.wikipedia.org" />`
C `<a href="http://fr.wikipedia.org">Wikipédia</a>`
D `<link src="http://fr.wikipedia.org">Wikipédia</link>`

Question D 3
En HTML, un formulaire commence par quelle balise ?

Réponses
A `<form>`
B `</form>`
C `<input type="form">`
D `<!--form-->`

Question D 4

Voici un formulaire contenu dans une page HTML :

```
<form action="traitement.php" method="get">
   <div>
      <label for="nom">Classe:</label>
      <input type="text" id="nom" name="leNom">
   </div>
   <div>
      <label for="effectif">Effectif:</label>
      <input type="number" id="effectif" name="n">
   </div>
   <div>
      <button type="submit">Go!</button>
   </div>
</form>
```

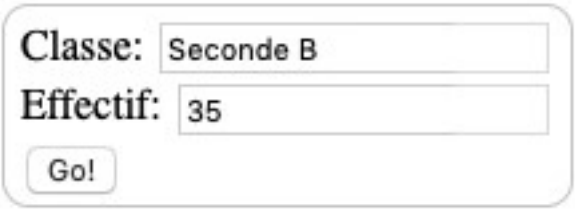

Un utilisateur remplit le formulaire comme suit :

Quelle est l'adresse de la page obtenue lorsque l'utilisateur clique sur le bouton Go! ?

Réponses

A `traitement.php?leNom=Seconde B&n=35`
B `traitement.php?leNom=Seconde+B&n=35`
C `traitement.php?nom=Seconde+B&effectif=35`
D `traitement.php`

Question D 5

Lequel des termes suivants ne désigne pas un protocole de transmission par un réseau :

Réponses

A HTTP
B WWW
C TCP
D IP

Question D 6

Quelle est la machine qui exécute un programme JavaScript inclus dans une page HTML ?

Réponses

A le serveur WEB qui contient la page HTML
B la machine de l'utilisateur qui consulte la page HTML
C un serveur du réseau
D un routeur du réseau

Thème E : architectures matérielles et systèmes d'exploitation

Question E 1
Quel est l'élément qui ne fait pas partie de l'architecture du modèle de Von Neumann ?
Réponses
A l'unité d'entrée
B l'unité arithmétique et logique
C la mémoire centrale
D l'unité d'affichage

Question E 2
Dans un réseau informatique, que peut-on dire de la transmission de données par paquets ?
Réponses
A cela empêche l'interception des données transmises
B cela garantit que toutes les données empruntent le même chemin
C cela assure une utilisation efficace des liens de connexion
D cela nécessite la réservation d'un chemin entre l'émetteur et le récepteur

Question E 3
Dans un établissement scolaire, tous les ordinateurs sont reliés au réseau local par l'intermédiaire de câbles Ethernet ; il n'existe pas de liaisons sans fil. Dans chaque salle d'ordinateurs, les machines sont reliées à un commutateur. Chaque commutateur est relié par un câble jusqu'à la salle où se situe le serveur contrôleur de domaine et la passerelle internet (routeur).
Vous êtes connectés sur un ordinateur d'une de ces salles d'ordinateurs avec votre classe. Tout à coup, vous ne pouvez plus aller sur Internet, ni accéder aux ressources locales de l'établissement. Vos camarades ne semblent pas souffrir de cet incident. Parmi ces quatre propositions, laquelle est la plus vraisemblable ?

Réponses
A Un de vos camarades a débranché accidentellement le câble Ethernet de votre machine.
B Le routeur de l'étage est indisponible (il a été débranché ou est en panne).
C Le commutateur de la salle est indisponible (il a été débranché ou est en panne).
D La passerelle internet de l'établissement est indisponible (elle a été débranchée ou est en panne).

Question E 4
Quelle est la racine du système de fichiers de Linux ?

Réponses
A /
B root
C sudo
D home

Question E 5
Un protocole est un ensemble de …

Réponses

A matériels connectés entre eux

B serveurs et de clients connectés entre eux

C règles qui régissent les échanges entre équipements informatiques

D règles qui régissent les échanges entre un système d'exploitation et les applications

Question E 6

Dans un terminal sous Linux, quelle commande permet d'afficher la liste des fichiers du répertoire courant ?

Réponses

A `ls`

B `cd`

C `mv`

D `rm`

Thème F : langages et programmation

Question F 1
On souhaite écrire une fonction qui renvoie le maximum d'une liste d'entiers :

```
def maximum(L):
   m = L[0]
   for i in range(1,len(L)):
      if .........:
         m = L[i]
   return m
```

Par quoi faut-il remplacer les pointillés pour que cette fonction produise bien le résultat attendu ?

Réponses
A `i > m`
B `L[i] > m`
C `L[i] > L[i-1]`
D `L[i] > L[i+1]`

Question F 2
On exécute le script suivant.

```
a,b = 10,3
if a < 10:
   a,b = a+2,b+a
```

Quelle est la valeur de b à la fin de son exécution ?
Réponses
A 3
B 12
C 13
D 15

Question F 3
On considère le code suivant

```
def moyenne(notes):
   somme = 0
   for cpt in range(len(notes)):
      ....
   m = somme/len(notes)
   return m
```

Par quoi remplacer la ligne en pointillée pour que cette fonction calcule la moyenne d'une liste de nombres ?

Réponses
A somme = somme + notes[cpt]
B somme = notes[cpt]
C somme = cpt
D somme = somme + cpt

Question F 4

On exécute le script suivant.

```
n = 6
s = 0
while n >= 0:
   s = s + n
   n = n -1
```

Que contient la variable s à la fin de cette exécution ?

Réponses

A `0`
B `6`
C `15`
D `21`

Question F 5

La fonction Python suivante ne calcule pas toujours correctement le résultat de x^y pour des arguments entiers. Parmi les tests suivants, lequel va permettre de détecter l'erreur ?

```
def puissance (x,y):
    p = x
    for i in range (y - 1):
        p = p * x
    return p
```

Réponses

A `puissance(2,0)`
B `puissance(2,1)`
C `puissance(2,2)`
D `puissance(2,10)`

Question F 6

Lequel des langages suivants n'est pas un langage de programmation :

Réponses

A PHP
B Javascript
C HTML
D Python

Thème G : algorithmique

Question G 1

On exécute le code suivant :

```
tab = [1, 4, 3, 8, 2]
S = 0
for i in range(len(tab)):
   S = S + tab[i]
```

Que vaut la variable S à la fin de l'exécution ?

Réponses

A 1
B 8
C 18
D 3.6

Question G 2

Qu'affiche le programme suivant :

```
a = 3
b = 4
if a > b and a == 3:
    print('vert')
if a > b and b == 4:
    print('rouge')
if a == 4 or b > a:
    print('bleu')
if a == 3 or a < b:
    print('jaune')
```

Réponses

A
```
vert
rouge
```

B
```
bleu
jaune
```

C
```
bleu
```

D
```
vert
Jaune
```

Question G 3

Pour rendre la monnaie, il est possible d'utiliser un algorithme glouton.
Une seule des affirmations suivantes est vraie :

Réponses

A Avec un algorithme glouton, on rend la monnaie en commençant toujours par la pièce ayant la plus grande valeur possible et en procédant ensuite par valeurs décroissantes.

B Avec un algorithme glouton, on rend la monnaie en commençant toujours par la pièce de plus petite valeur afin de maximiser le nombre de pièces rendues.

C Quel que soit le type de pièces dans un pays donné, un algorithme glouton donne toujours la monnaie de manière optimale.

D Un algorithme glouton procède en testant toutes les combinaisons possibles de pièces afin de trouver le rendu optimal.

Question G 4

Quelle est la valeur de c à la fin de l'exécution du code suivant :

```
L = [1,2,3,4,1,2,3,4,0,2]
c = 0
for k in L:
    if k == L[1]:
        c = c+1
```

Réponses

A 0

B 2

C 3

D 10

Question G 5

On exécute le script suivant :

```
compt = 0
resultat = 1
while compt !=7 :
   resultat = resultat * compt
   compt = compt + 1
```

Laquelle de ces affirmations est vraie ?

Réponses

A Le script ne s'arrête pas

B Le script entre 7 fois dans la boucle et à la fin de son exécution, `resultat` vaut 0

C Le script entre 7 fois dans la boucle et à la fin de son exécution, `resultat` vaut 720

D Le script entre 6 fois dans la boucle et à la fin de son exécution, `resultat` vaut 0

Question G 6

On conçoit un algorithme permettant de déterminer la valeur maximale parmi une liste quelconque de valeurs comparables.
Pour une liste de 100 valeurs, le nombre minimal de comparaisons que doit effectuer cet algorithme est :

Réponses

A 7

B 99

C 200

Modèle CCYC : ©DNE

Nom de famille *(naissance)* **:**
(Suivi s'il y a lieu, du nom d'usage)

Prénom(s) :

N° candidat : **N° d'inscription :**

(Les numéros figurent sur la convocation.)

Liberté • Égalité • Fraternité
RÉPUBLIQUE FRANÇAISE

Né(e) le : / /

1.1

D 10000