Modèle CCYC : ©DNE

Nom de famille *(naissance)* **:**
(Suivi s'il y a lieu, du nom d'usage)

Prénom(s) :

N° candidat : **N° d'inscription :**

(Les numéros figurent sur la convocation.)

Liberté • Égalité • Fraternité
RÉPUBLIQUE FRANÇAISE

Né(e) le : / /

1.1

Évaluation

CLASSE : Première

VOIE : ☒ Générale ☐ Technologique ☐ Toutes voies (LV)

ENSEIGNEMENT : spécialité Numérique et Sciences Informatiques (NSI)

DURÉE DE L'ÉPREUVE : 02 h 00

Niveaux visés (LV) : LVA LVB

Axes de programme :

CALCULATRICE AUTORISÉE : ☐Oui ☒ Non

DICTIONNAIRE AUTORISÉ : ☐Oui ☒ Non

☒ Ce sujet contient des parties à rendre par le candidat avec sa copie. De ce fait, il ne peut être dupliqué et doit être imprimé pour chaque candidat afin d'assurer ensuite sa bonne numérisation.

☐ Ce sujet intègre des éléments en couleur. S'il est choisi par l'équipe pédagogique, il est nécessaire que chaque élève dispose d'une impression en couleur.

☐ Ce sujet contient des pièces jointes de type audio ou vidéo qu'il faudra télécharger et jouer le jour de l'épreuve.

Nombre total de pages : 18

L'épreuve consiste en 42 questions, rangées en 7 thèmes.
Le candidat gagne 1 point pour la réponse correcte et obtient un résultat nul pour une réponse fausse, une absence de réponse ou une réponse multiple.
Le résultat obtenu est transformé en note sur 20 selon la formule : nombre de points obtenus x 20/42.

Le candidat indique ses réponses aux questions en pages 3 et 4.
Seules les pages 1 à 4 sont rendues par le candidat à la fin de l'épreuve, pour être numérisées.
Les questions figurent sur les pages suivantes.

Modèle CCYC : ©DNE

Nom de famille *(naissance)* **:**
(Suivi s'il y a lieu, du nom d'usage)

Prénom(s) :

N° candidat : **N° d'inscription :**

(Les numéros figurent sur la convocation.)

Liberté • Égalité • Fraternité
RÉPUBLIQUE FRANÇAISE

Né(e) le : / /

1.1

Thème A : types de base

Réponse à la question 1	A	B	C	D
Réponse à la question 2	A	B	C	D
Réponse à la question 3	A	B	C	D
Réponse à la question 4	A	B	C	D
Réponse à la question 5	A	B	C	D
Réponse à la question 6	A	B	C	D

Thème B : types construits

Réponse à la question 1	A	B	C	D
Réponse à la question 2	A	B	C	D
Réponse à la question 3	A	B	C	D
Réponse à la question 4	A	B	C	D
Réponse à la question 5	A	B	C	D
Réponse à la question 6	A	B	C	D

Thème C : traitement de données en tables

Réponse à la question 1	A	B	C	D
Réponse à la question 2	A	B	C	D
Réponse à la question 3	A	B	C	D
Réponse à la question 4	A	B	C	D
Réponse à la question 5	A	B	C	D
Réponse à la question 6	A	B	C	D

Thème D : interactions entre l'homme et la machine sur le Web

Réponse à la question 1	A	B	C	D
Réponse à la question 2	A	B	C	D
Réponse à la question 3	A	B	C	D
Réponse à la question 4	A	B	C	D
Réponse à la question 5	A	B	C	D
Réponse à la question 6	A	B	C	D

Thème E : architectures matérielles et systèmes d'exploitation

Réponse à la question 1	A	B	C	D
Réponse à la question 2	A	B	C	D
Réponse à la question 3	A	B	C	D
Réponse à la question 4	A	B	C	D
Réponse à la question 5	A	B	C	D
Réponse à la question 6	A	B	C	D

Thème F : langages et programmation

Réponse à la question 1	A	B	C	D
Réponse à la question 2	A	B	C	D
Réponse à la question 3	A	B	C	D
Réponse à la question 4	A	B	C	D
Réponse à la question 5	A	B	C	D
Réponse à la question 6	A	B	C	D

Thème G : algorithmique

Réponse à la question 1	A	B	C	D
Réponse à la question 2	A	B	C	D
Réponse à la question 3	A	B	C	D
Réponse à la question 4	A	B	C	D
Réponse à la question 5	A	B	C	D
Réponse à la question 6	A	B	C	D

Thème A : types de base

Question A 1
Deux entiers positifs ont pour écriture en base 16 : `A7` et `84`.
Quelle est l'écriture en base 16 de leur somme ?
Réponses
A `1811`
B `12B`
C `13A`
D `A784`

Question A 2
Quelle est la représentation en binaire de l'entier 64 sur un octet ?

Réponses
A `0101 0000`
B `1100 0100`
C `0100 0000`
D `0000 1100`

Question A 3
Combien de bits doit-on utiliser au minimum pour représenter en base 2 le nombre entier 72 ?

Réponses
A 2
B 6
C 7
D 8

Question A 4
Quel est l'entier codé sur 4 bits en complément à 2 par `1101` ?

Réponses
A `-6`
B `-3`
C `13`
D `14`

Question A 5

Olivier visite son site préféré pour relire le programme de NSI.
Il devrait lire le texte ci-dessous :

> L'enseignement de spécialité de numérique et sciences informatiques du cycle terminal de la voie générale vise l'appropriation des fondements de l'informatique pour préparer les élèves à une poursuite d'études dans l'enseignement supérieur, en les formant à la pratique d'une démarche scientifique et en développant leur appétence pour des activités de recherche.

Le paramétrage de son navigateur lui donne l'affichage ci-dessous :

> Lâ€™enseignement de spÃ©cialitÃ© de numÃ©rique et sciences informatiques du cycle terminal de la voie gÃ©nÃ©rale vise lâ€™appropriation des fondements de lâ€™informatique pour prÃ©parer les Ã©lÃ¨ves Ã une poursuite dâ€™Ã©tudes dans lâ€™enseignement supÃ©rieur, en les formant Ã la pratique dâ€™une dÃ©marche scientifique et en dÃ©veloppant leur appÃ©tence pour des activitÃ©s de recherche.

Quel type d'encodage Olivier doit-il choisir dans les paramètres de son navigateur pour afficher correctement le texte ?

Réponses

A ANSI
B LATIN-1
C UTF-8
D ASCII

Question A 6

Parmi les caractères ci-dessous, lequel ne fait pas partie du code ASCII ?

Réponses

A a
B B
C @
D é

Thème B : types construits

Question B 1
On définit : `matrice = [[1,2,3], [4,5,6], [7,8,9], [10,11,12]]`.
Quelle est la valeur de `matrice[1][2]` ?

Réponses
A 2
B 4
C 6
D 8

Question B 2
Si on tape dans la console d'éxécution la commande :

```
[1,4,3] + [2,4,5]
```

qu'obtient-on ?
Réponses
A `[3, 8, 8]`
B `[19]`
C `[1, 4, 3, 2, 4, 5]`
D un message d'erreur car l'addition n'est pas compatible avec les listes

Question B 3
Quelle instruction permet d'affecter la liste `[0,1,4,9,16]` à la variable `tableau` ?

Réponses
A `tableau = [ i**2 for i in range(4) ]`
B `tableau = [ i**2 for i in range(5) ]`
C `tableau = [ i**2 for i in range(16) ]`
D `tableau = [ i**2 for i in range(17) ]`

Question B 4
Que vaut l'expression `[ 2*k for k in range(5) ]` ?
Réponses
A `[0,2,4,6,8]`
B `[2,4,6,8,10]`
C `[1,2,4,8,16]`
D `[2,4,8,16,32]`

Question B 5
On considère le code suivant :

```
def feed(t):
    for i in range(len(t)):
        t[i] = 0
    return t
```

Que renvoie `feed([12, 24, 32])` ?

Réponses

A `[120, 240, 320]`

B `[0, 0, 0]`

C `[ ]`

D `[0]`

Question B 6

On définit en Python la fonction suivante :

```
def f(L):
   S = []
   for i in range(len(L)-1):
      S.append(L[i] + L[i+1])
   return S
```

Quelle est la liste renvoyée par `f([1, 2, 3, 4, 5, 6])` ?

Réponses

A `[3, 5, 7, 9, 11, 13]`

B `[1, 3, 5, 7, 9, 11]`

C `[3, 5, 7, 9, 11]`

D cet appel de fonction déclenche un message d'erreur

Thème C : traitement de données en tables

Question C 1

On exécute le code suivant :

```
def maxi(t):
   m = t[0]
   for x in t:
      if x[1] >= m[1]:
         m = x
   return m

L = [   ('Alice', 17), ('Barnabé', 17),
        ('Casimir', 17), ('Doriane', 17),
        ('Emilien', 14), ('Fabienne', 16) ]
```

Quelle est alors la valeur de `maxi(L)` ?

Réponses

A `('Alice',17)`
B `('Doriane',17)`
C `('Fabienne',17)`
D `('Emilien',14)`

Question C 2

Soit le tableau défini de la manière suivante : `tableau = [[1,3,4],[2,7,8],[9,10,6],[12,11,5]]`
On souhaite accéder à la valeur 12, on écrit pour cela :

Réponses

A `tableau[4][1]`
B `tableau[1][4]`
C `tableau[3][0]`
D `tableau[0][3]`

Question C 3

On définit ainsi une liste `t` :

```
t = [ {'id':1, 'age':23, 'sejour':'PEKIN'},
      {'id':2, 'age':27, 'sejour':'ISTANBUL'},
      {'id':3, 'age':53, 'sejour':'LONDRES'},
      {'id':4, 'age':41, 'sejour':'ISTANBUL'},
      {'id':5, 'age':62, 'sejour':'RIO'},
      {'id':6, 'age':28, 'sejour':'ALGER'}]
```

Quelle affirmation est correcte ?

Réponses

A `t` est une liste de listes
B `t` est une liste de dictionnaires
C `t` est un dictionnaire de listes
D `t` est une liste de tuples

Question C 4

On utilise habituellement un fichier d'extension csv pour quel type de données ?

Réponses

A des données structurées graphiquement
B des données sonores
C des données compressées
D des données structurées en tableau

Question C 5

On écrit la fonction suivante :

```
def extreme(t, test):
   m = t[0]
   for x in t:
      if test(x,m):
         m = x
   return m
```

On dispose d'une liste L dont les éléments sont des couples (nom, note).
Par exemple :

```
L = [   ('Alice', 17), ('Barnabé', 18),
        ('Casimir', 17), ('Doriane', 20),
        ('Emilien', 15), ('Fabienne', 16) ]
```

On aimerait que l'appel de fonction `extreme(L, test)` renvoie un couple présentant la note maximale.
Quelle définition de la fonction `test` peut-on utiliser ?

Réponses

A
```
def test(a,b):
   return a[0] < b[0]
```

B
```
def test(a,b):
   return a[0] > b[0]
```

C
```
def test(a,b):
   return a[1] < b[1]
```

D
```
def test(a,b):
   return a[1] > b[1]
```

Question C 6

Parmi les extensions suivantes, laquelle caractérise un fichier contenant des données que l'on peut associer à un tableau de pixels ?

Réponses

A pdf
B xls
C png
D exe

Thème D : interactions entre l'homme et la machine sur le Web

Question D 1
Lorsque la méthode POST est associée à un formulaire au sein d'une page HTML, comment les réponses du formulaire sont-elles envoyées au serveur ?
Réponses
A Elles sont visibles dans l'URL
B Elles sont cachées de l'URL
C Elles sont transmises via un service postal spécifique
D Elles sont découpées en plusieurs petites URL limitées à 4 mots

Question D 2
Un élève a écrit une fonction Javascript qui détermine la moyenne des valeurs entrées par l'utilisateur dans un formulaire de sa page HTML.
Il place sa fonction Javascript :
Réponses
A entre la balise `<js>` et la balise `</js>`
B entre la balise `<code>` et la balise `</code>`
C entre la balise `<script>` et la balise `</script>`
D entre la balise `<javascript>` et la balise `</javascript>`

Question D 3
Un site internet utilise une requête HTTP avec la méthode POST pour transmettre les données d'un formulaire.
Laquelle des affirmations suivantes est **incorrecte** ?
Réponses
A les données envoyées ne sont pas visibles
B il est possible de transmettre des données de type binaire
C les données transmises sont cryptées
D il n'y a pas de restriction de longueur pour les données transmises

Question D 4
Lors de la consultation d'une page HTML, contenant un bouton dans lequel on ajoute l'attribut suivant, que se passe-t-il quand on clique sur ce bouton ?

```
<button onclick="this.style.color='red'">
```

Réponses
A le pointeur de souris devient rouge lorsqu'il arrive sur le bouton
B le texte du bouton devient rouge
C le texte du bouton est remplacé par le mot "red"
D le texte de la page passe en rouge

Question D 5
Que peut-on affirmer au sujet des formulaires de pages Web ?
Réponses
A les variables d'une requête POST sont affichées dans l'URL
B une requête GET peut être utilisée pour transmettre des données sensibles
C une requête GET peut transmettre de grandes quantités de données
D une requête POST peut utiliser des données de façon plus sécurisées

Question D 6

Dans le code HTML les délimiteurs tels que <body> et </body> s'appellent ?

Réponses

A des bornes

B des balises

C des paragraphes

D des liens

Thème E : architectures matérielles et systèmes d'exploitation

Question E 1
Quel est l'effet de la commande shell suivante ?

```
% cd ..
```

Réponses
A éjecter le CD
B copier le contenu du répertoire courant dans un répertoire caché
C changer le répertoire courant vers le répertoire supérieur
D supprimer le répertoire courant

Question E 2
Lorsque, en ligne de commande, on saisit la commande

```
chmod u+rw a.txt
```

ceci a pour effet :

Réponses
A de permettre au propriétaire du fichier de modifier le contenu de ce fichier
B d'interdire au propriétaire de modifier le contenu de ce fichier
C d'interdire à tous les autres utilisateurs de lire le fichier
D d'effacer le fichier

Question E 3
Dans un établissement scolaire, tous les ordinateurs sont reliés au réseau local par l'intermédiaire de câbles Ethernet ; il n'existe pas de liaisons sans fil. Dans chaque salle d'ordinateurs, les machines sont reliées à un commutateur. Chaque commutateur est relié par un câble jusqu'à la salle où se situe le serveur contrôleur de domaine et la passerelle internet (routeur).
Vous êtes connectés sur un ordinateur d'une de ces salles d'ordinateurs avec votre classe. Tout à coup, vous ne pouvez plus aller sur Internet, ni accéder aux ressources locales de l'établissement. Vos camarades ne semblent pas souffrir de cet incident. Parmi ces quatre propositions, laquelle est la plus vraisemblable ?

Réponses
A Un de vos camarades a débranché accidentellement le câble Ethernet de votre machine.
B Le routeur de l'étage est indisponible (il a été débranché ou est en panne).
C Le commutateur de la salle est indisponible (il a été débranché ou est en panne).
D La passerelle internet de l'établissement est indisponible (elle a été débranchée ou est en panne).

Question E 4
Pour renommer un fichier `text1.txt` en `text1.old` dans un même répertoire, quelle commande faut-il utiliser ?
Réponses
A `mv text1.txt ../text1.old`
B `mv text1.txt text1.old`
C `cp text1.txt text1.old`
D `lns text1.txt text1.old`

Question E 5
Dans l'architecture générale de Von Neumann, la partie qui a pour rôle d'effectuer les opérations de base est :

Réponses
A l'unité de contrôle
B la mémoire
C l'unité arithmétique et logique
D les dispositifs d'entrée-sortie

Question E 6
Qu'effectue-t-on en lançant la commande suivante dans un terminal Linux :

```
cp /etc/professeur/fichier.conf /home/nsi/fichier.conf
```

Réponses
A un déplacement de fichier
B une copie de fichier
C un renommage de fichier
D un changement de répertoire

Thème F : langages et programmation

Question F 1
On définit la fonction :

```
def f(a,b):
   assert b!=0,'le deuxième argument est nul'
   result = a/b
   return result
```

Qu'obtient-on en exécutant la commande `r = f(4,0)` ?

Réponses
A une erreur `ZeroDivisionError: division by zero` et l'arrêt de l'exécution
B une erreur `NameError: name 'b' is not defined` et l'arrêt de l'exécution
C une erreur `AssertionError: le deuxième argument est nul` et la variable `r` prend la valeur 0
D une erreur `AssertionError: le deuxième argument est nul` et l'arrêt de l'exécution

Question F 2
On considère le code suivant :

```
if x < 4:
    x = x + 3
else:
    x = x - 3
```

Quelle construction élémentaire peut-on identifier ?

Réponses
A une boucle non bornée
B une structure conditionnelle
C une boucle bornée
D un appel de fonction

Question F 3
On exécute le script suivant.

```
a,b = 10,3
if a < 10:
   a,b = a+2,b+a
```

Quelle est la valeur de b à la fin de son exécution ?
Réponses
A 3
B 12
C 13
D 15

Question F 4

On a écrit une fonction qui prend en paramètre une liste non vide et qui renvoie son plus grand élément.
Combien de tests faudrait-il écrire pour garantir que la fonction donne un résultat correct pour toute liste ?

Réponses

A deux tests : pour une liste à un élément et pour une liste à deux éléments ou plus

B deux tests : pour le cas où le plus grand élément est en début de liste, et pour le cas où le plus grand élément n'est pas en début de liste

C trois tests : pour une liste vide, pour une liste à un élément, et pour une liste à deux éléments ou plus

D il faudrait écrire une infinité de tests : on ne peut pas prouver que cette fonction est correcte, simplement en la testant

Question F 5

On définit la fonction suivante :

```
def f(x,y,z):
   if x+y == z:
      return True
   else:
      return False
```

Quel type de paramètres est-il déconseillé d'utiliser avec cette fonction ?

Réponses

A les entiers

B les chaînes de caractères

C les flottants

D les tableaux

Question F 6

On exécute le script suivant **:**

```
a = 10
if a < 5:
   a = 20
elif a < 100:
   a = 500
elif a < 1000:
   a = 1
else:
   a = 0
```

Quelle est la valeur de la variable a à la fin de cette exécution ?

Réponses

A 1

B 10

C 20

D 500

Thème G : algorithmique

Question G 1
Quelle est la valeur de c à la fin de l'exécution du code suivant :

```
L = [1,2,3,4,1,2,3,4,0,2]
c = 0
for k in L:
    if k == L[1]:
        c = c+1
```

Réponses
A 0
B 2
C 3
D 10

Question G 2
On dispose en quantité illimité de pièces de 1 euro, 2 euros et 5 euros. On veut totaliser une somme de 18 euros. Quelle est la solution donnée par l'algorithme glouton ?

Réponses
A `[5, 5, 5, 2, 1]`
B `[5, 5, 5, 2, 2, 1]`
C `[5, 5, 2, 2, 2, 1, 1]`
D `[5, 2, 2, 2, 2, 1, 1, 1, 1, 1]`

Question G 3
Avec un algorithme de recherche par dichotomie, combien d'étapes sont nécessaires pour déterminer que 35 est présent dans le tableau `[1, 7, 12, 16, 18, 20, 24, 28, 35, 43, 69]` ?
Réponses
A 1 étape
B 2 étapes
C 9 étapes
D 11 étapes

Question G 4
À quelle catégorie appartient l'algorithme classique de rendu de monnaie ?

Réponses
A les algorithmes de classification et d'apprentissage
B les algorithmes de tri
C les algorithmes gloutons
D les algorithmes de mariages stables

Question G 5
Un algorithme glouton permet de :

Réponses

A trier des données

B trouver des solutions localement optimales

C parcourir un tableau

D faire un apprentissage automatique

Question G 6

On dispose d'une fonction moyenne qui calcule la moyenne d'une liste de nombres et on écrit la fonction suivante :

```
def centrage(L, a):
   for i in range(0,len(L)):
      L[i] = L[i] - a
   return L
```

Pour la liste `L1 = [5, 3, 1]`, quelle est la valeur de `centrage(L1, moyenne(L1))` ?

Réponses

A `[5.0, 3.0, 1.0]`

B `[3.0, 3.0, 3.0]`

C `[2.0, 0.0, -2.0]`

D `[2.0, 1.0, -0.3333333]`