Modèle CCYC : ©DNE

Nom de famille *(naissance)* :
(Suivi s'il y a lieu, du nom d'usage)

Prénom(s) :

N° candidat :

N° d'inscription :

(Les numéros figurent sur la convocation.)

Liberté • Égalité • Fraternité
RÉPUBLIQUE FRANÇAISE

Né(e) le : / /

1.1

ÉVALUATION COMMUNE

CLASSE : Première

EC : ☐ EC1 ☒ EC2 ☐ EC3

VOIE : ☒ Générale ☐ Technologique ☐ Toutes voies (LV)

ENSEIGNEMENT : Sciences de l'ingénieur

DURÉE DE L'ÉPREUVE : 02h00

Niveaux visés (LV) : LVA LVB

Axes de programme :

Analyser l'organisation matérielle d'un produit par une démarche d'ingénierie système
Caractériser la puissance nécessaire au fonctionnement d'un produit ou un système
Repérer les échanges d'énergie sur un diagramme structurel
Analyser les principaux protocoles pour un réseau de communication
Proposer et justifier des hypothèses ou simplification en vue d'une modélisation
Traduire le comportement attendu ou observé d'un objet par une structure algorithmique
Modéliser sous une forme graphique une structure, un mécanisme ou un circuit
Modéliser les actions mécaniques
Caractériser les échanges d'informations
Associer un modèle à un système asservi
Déterminer les grandeurs géométriques et cinématiques d'un mécanisme
Prévoir l'ordre de grandeur de la mesure
Relever les grandeurs caractéristiques d'un protocole de communication
Rendre compte de résultats

CALCULATRICE AUTORISÉE : ☒Oui ☐ Non

DICTIONNAIRE AUTORISÉ : ☐Oui ☒ Non

☒ Ce sujet contient des parties à rendre par le candidat avec sa copie. De ce fait, il ne peut être dupliqué et doit être imprimé pour chaque candidat afin d'assurer ensuite sa bonne numérisation.

☒ Ce sujet intègre des éléments en couleur. S'il est choisi par l'équipe pédagogique, il est nécessaire que chaque élève dispose d'une impression en couleur.

☐ Ce sujet contient des pièces jointes de type audio ou vidéo qu'il faudra télécharger et jouer le jour de l'épreuve.

Nombre total de pages : 13

SUJET SI-N°01-01

Constitution du sujet

- **Étude d'une performance du produit** ..... Pages 4 à 8
- **Commande du fonctionnement du produit ou modification de son comportement** ..... Pages 8 à 11
- **Document réponses** ..... Page 13

Rappel du règlement de l'épreuve

Le sujet comporte deux exercices indépendants l'un de l'autre, équilibrés en durée et en difficulté, qui s'appuient sur un produit unique.

Un premier exercice s'intéresse à l'étude d'une performance du produit. Les candidats doivent mobiliser leurs compétences et les connaissances associées pour qualifier et/ou quantifier cette performance, à partir de l'analyse, de la modélisation de tout ou partie du produit ou de relevés expérimentaux.

Le second exercice porte sur la commande du fonctionnement du produit ou la modification de son comportement. L'étude s'appuie sur l'algorithmique et de la programmation, à partir de ressources fournies au candidat qu'il devra exploiter, compléter ou modifier.

PRÉSENTATION DU PRODUIT

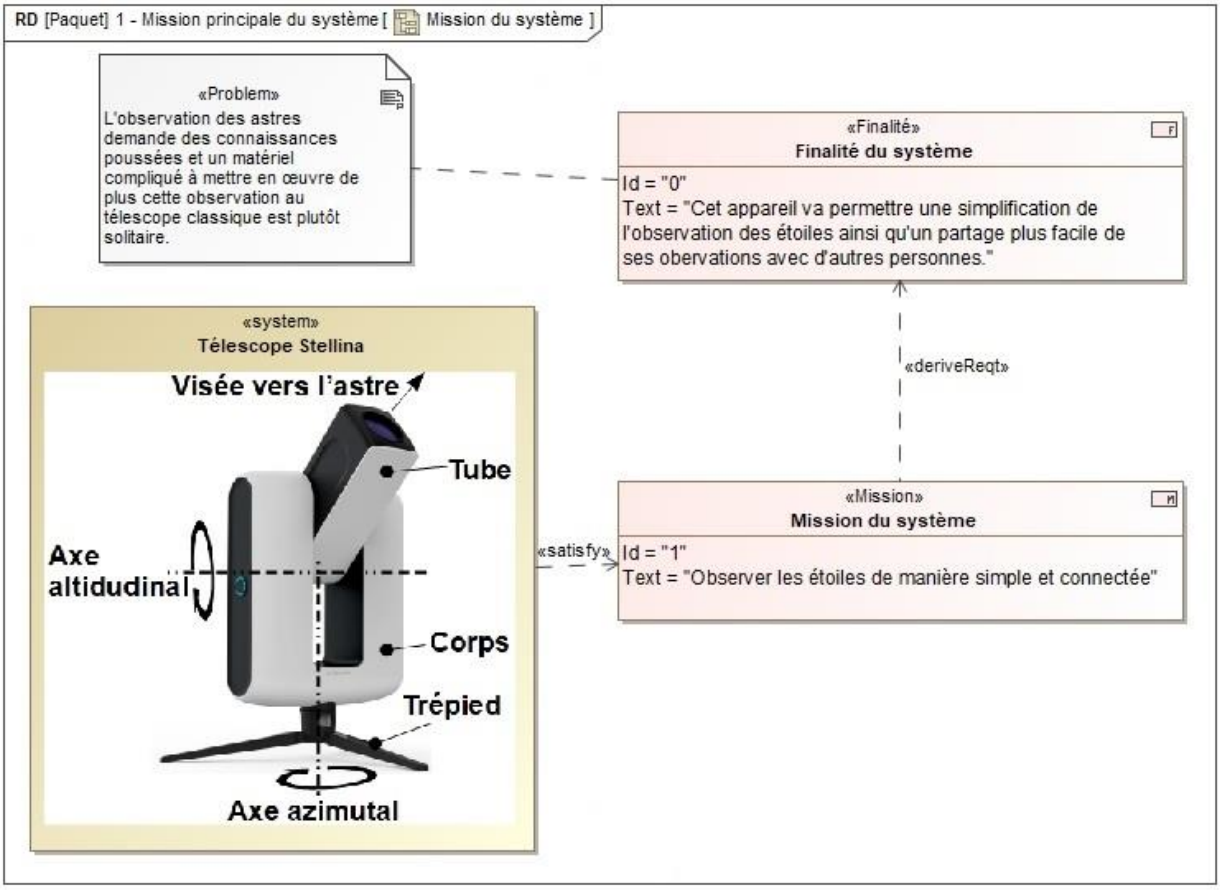

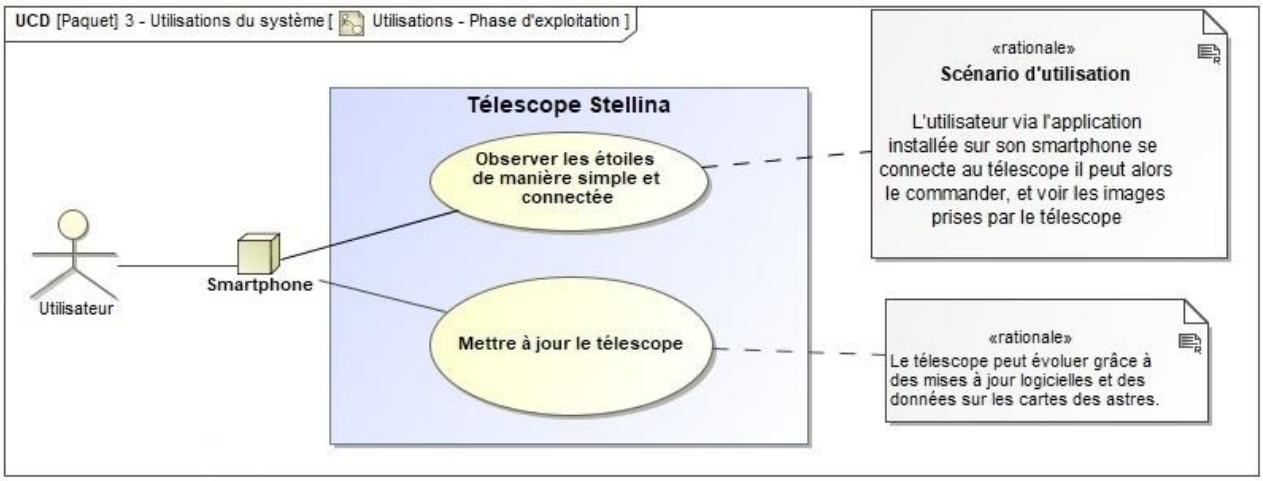

Afin de rendre l'astronomie accessible au plus grand nombre, la société montpelliéraine Vaonis a conçu et développé le télescope Stellina. Il est compact, tout-en-un, facile à transporter et à utiliser et contrôlable par mobile.

Lors de la conception du télescope différentes problématiques se sont posées :

- assurer la fluidité de la transmission de l'image : l'image ne doit pas mettre plus d'une seconde pour être transmise à l'appareil mobile ;
- garantir la netteté de l'image : permettre un traitement des images correct en effectuant un suivi précis et éviter la formation de buée sur la lentille.

ÉTUDE D'UNE PERFORMANCE DU PRODUIT

Objectif de cette partie : garantir la netteté de l'image en vérifiant la stabilité du tube.

La précision du pointage nécessite la stabilité du tube, c'est-à-dire son équilibre (pas de basculement) par rapport à l'axe de rotation $(O, \vec{z})$.

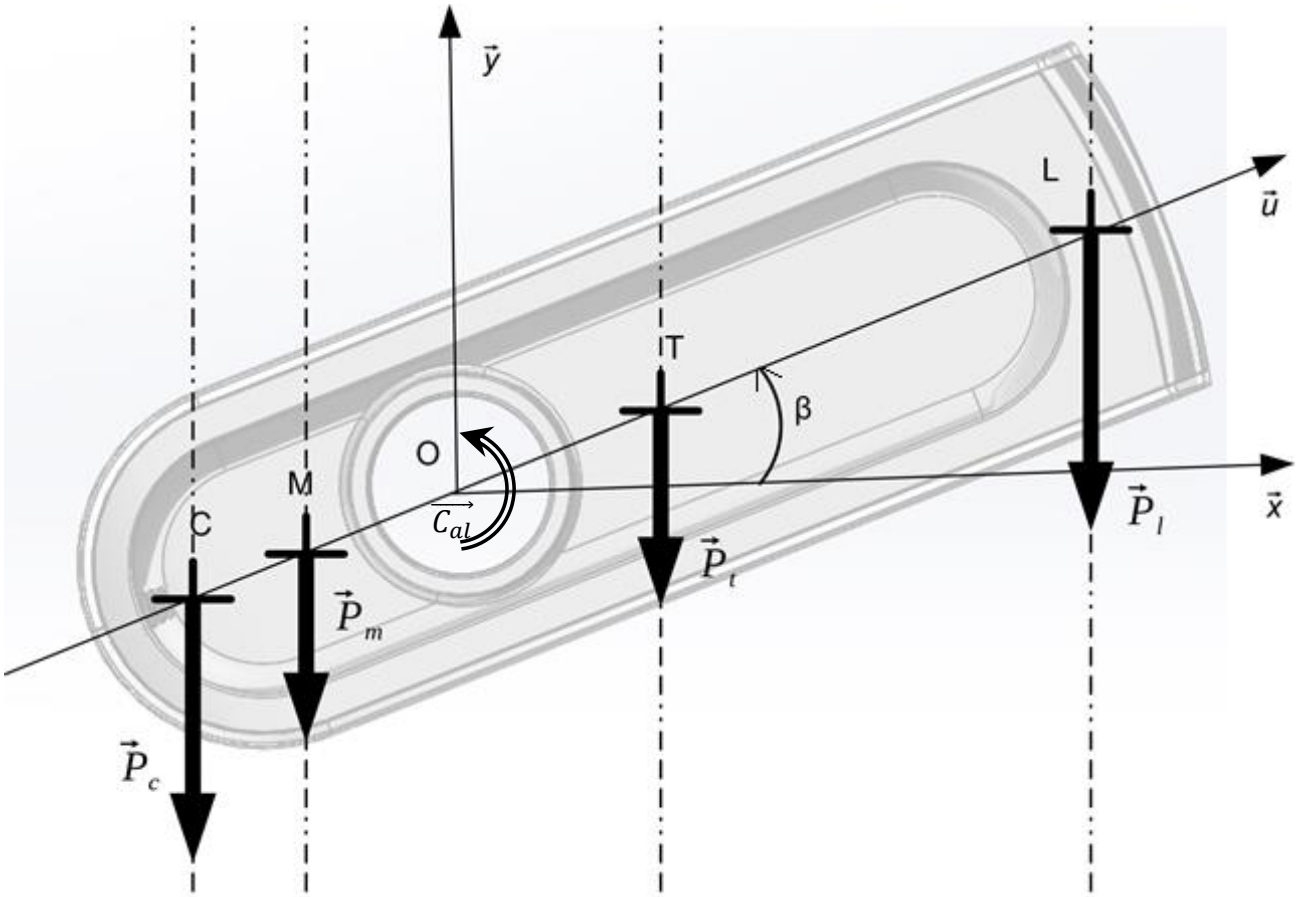

Figure 1 : Paramétrage du tube pour l'étude de son équilibre

Le paramétrage retenu pour vérifier la condition d'équilibre est :

- le repère $(O, \vec{x}, \vec{y}, \vec{z})$ est orthonormé direct ;
- l'accélération de la pesanteur est : $-g \cdot \vec{y}$;
- β : angle d'inclinaison du tube par rapport à l'horizontale.

L'inventaire des actions mécaniques extérieures s'exerçant sur le tube en équilibre sont les suivantes :

- en O : couple que la motorisation altitudinale transmet au tube $\left(\overrightarrow{C_{al}} = C_{al} \cdot \vec{z}\right)$;
- en L : $\overrightarrow{P_l}$ poids de l'ensemble {lentille, porte lentille} de masse m_l ;
- en T : $\overrightarrow{P_t}$ poids du tube de masse m_t ;
- en M : $\overrightarrow{P_m}$ poids de l'ensemble {miroir, porte miroir} de masse m_m ;
- en C : $\overrightarrow{P_c}$ poids du contrepoids de masse m_c.

Les positions des points sont les suivantes :

$\overrightarrow{OL} = a \cdot \vec{u}$ $\quad$ $\overrightarrow{OT} = b \cdot \vec{u}$ $\quad$ $\overrightarrow{OM} = -c \cdot \vec{u}$ $\quad$ $\overrightarrow{OC} = -d \cdot \vec{u}$

L'équation du principe fondamental de la dynamique traduisant l'équilibre du tube autour de son axe de rotation donne la relation suivante :

$$\overrightarrow{C_{al}} + \overrightarrow{M_O\left(\overrightarrow{P_c}\right)} + \overrightarrow{M_O\left(\overrightarrow{P_m}\right)} + \overrightarrow{M_O\left(\overrightarrow{P_t}\right)} + \overrightarrow{M_O\left(\overrightarrow{P_l}\right)} = \vec{0}$$

Question I-1

Figure 1

Montrer que $\left|\overrightarrow{C_{al}}\right| = g \cdot \cos(\beta) \cdot |c \cdot m_m + d \cdot m_c - a \cdot m_l - b \cdot m_t|$ pour $0 \leq \beta \leq 90°$

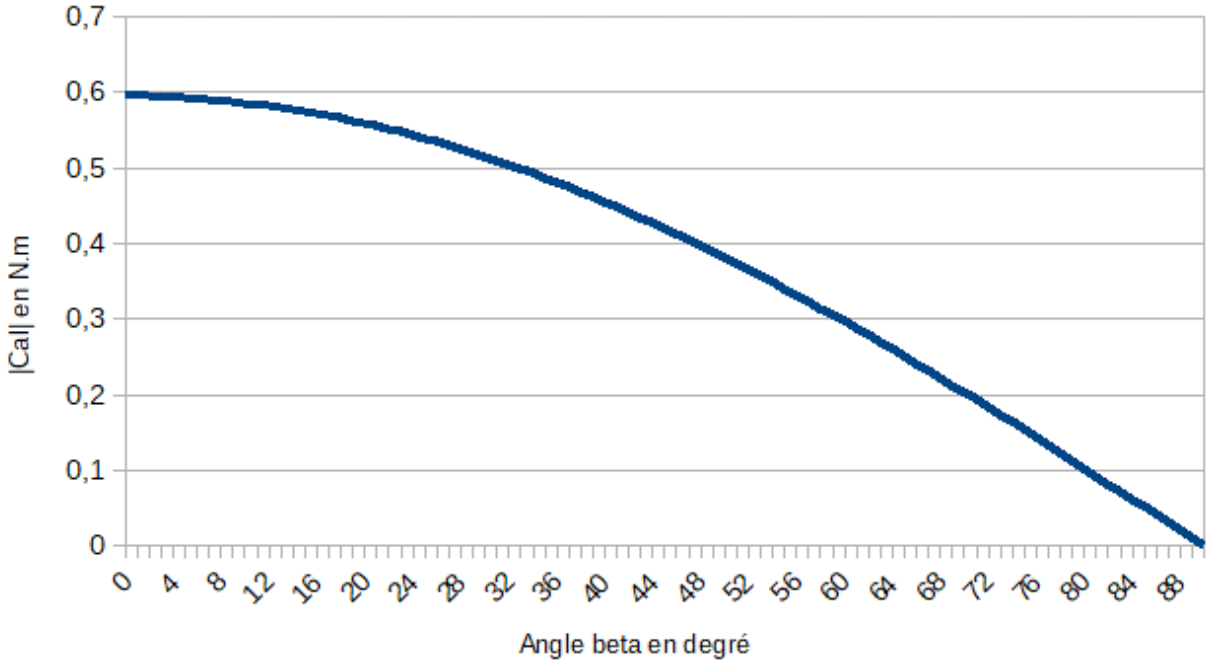

Figure 2 : Variation de |Cal| *avec contrepoids*

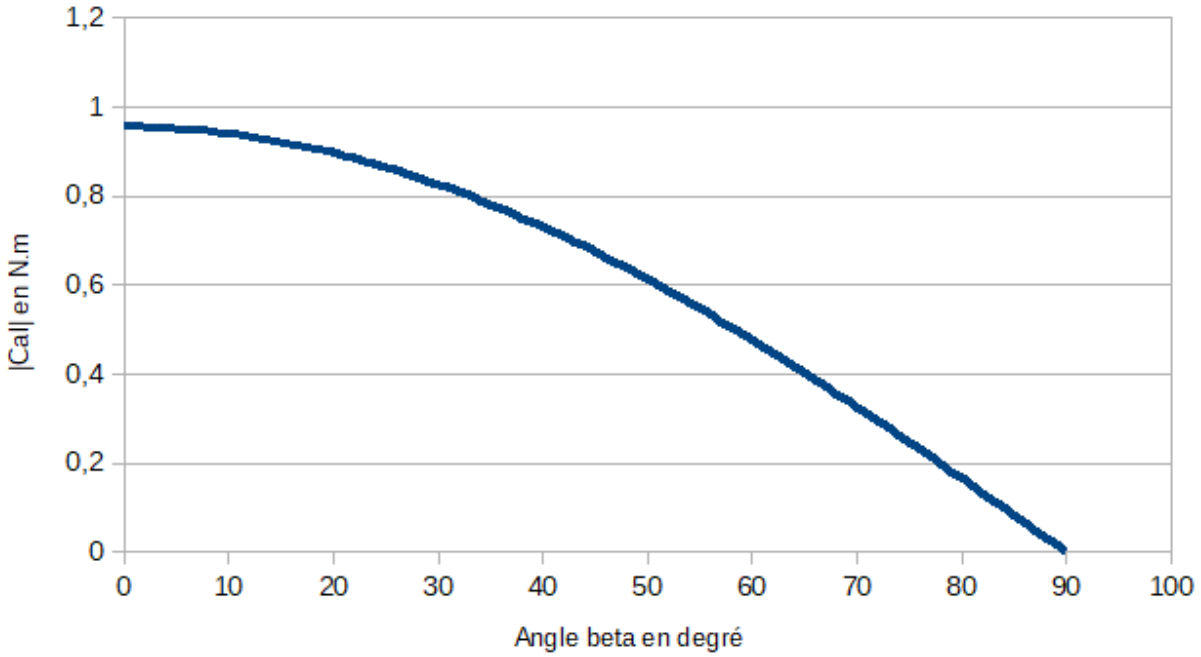

Figure 3 : Variation de |Cal| *sans contrepoids*

Question I-2

Figure 2

Figure 3

À partir de l'analyse des courbes précédentes représentant $\left|\overrightarrow{C_{al}}\right|$ en fonction de β, **justifier** ou non l'utilité de la présence du contrepoids.

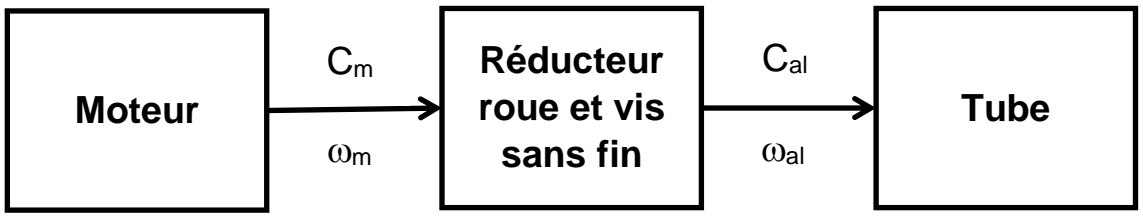

La transmission du couple moteur à l'axe altitudinal se fait selon la chaîne cinématique représentée figure 4.

Rapport de réduction : r_{al} = 0,008
Rendement : η = 0,45

Figure 4 : Architecture du dispositif de conversion d'énergie de la chaîne altitudinale

Question I-3

Figure 4

À partir de la chaîne de flux d'énergie précédente **montrer** que $C_m = C_{al} \cdot \frac{r_{al}}{\eta}$.

En déduire le couple que doit fournir le moteur pour assurer l'équilibre du tube (tube à l'horizontale et avec contrepoids).

Tableau 1. Caractéristiques du moteur pas à pas NEMA 11HS18-0674S

Spécificités générales		Spécificités électriques	
Nombre de pas	200 pas	Tension nominale	4,6 V
Température d'utilisation	-10 °C ~ 50 °C	Courant nominal	0,67 A
Nombre de phase(s)	2	Résistance/phase	6,8 Ω
Couple nominal de maintien	0,095 N·m	Inductance/phase	4,9 mH

Source : Documentation du constructeur

Question I-4 Tableau 1	À partir du tableau 1, **relever** la caractéristique du moteur qui traduit sa capacité à assurer l'équilibre du tube, ainsi que sa valeur. **Conclure** quant à la capacité de ce moteur à maintenir l'équilibre dans chaque position de pointage.

COMMANDE DU FONCTIONNEMENT DU PRODUIT OU MODIFICATION DE SON COMPORTEMENT

Objectif de cette partie : valider la garantie d'absence de buée sur la lentille malgré les forts écarts de température nocturne.

L'observation céleste est une pratique nocturne qui pose un problème : durant la nuit, des écarts de température entre l'air extérieur et la lentille peuvent entraîner la formation de buée sur celle-ci en fonction de l'hygrométrie (mesure du taux d'humidité de l'air) du lieu.

La prédiction de la formation de buée se fait en utilisant la notion de point de rosée.

Le point de rosée correspond au moment où l'eau contenue dans l'air à l'état gazeux va passer à l'état liquide. Ainsi tant que la température de la lentille est au-dessus de ce point de rosée elle reste sèche et quand elle passe au-dessous de celui-ci de la buée se forme.

Pour réaliser le désembuage, le constructeur a équipé le support de la lentille du télescope de résistances chauffantes qui vont entrer en fonctionnement lorsque le point de rosée est détecté.

Un capteur permet d'obtenir la température et l'humidité relative dans l'air.

Pour l'instant le constructeur a choisi de commander l'allumage des résistantes chauffantes en T.O.R.

Le capteur choisi pour connaître la température et l'humidité est un capteur qui communique avec le microcontrôleur à l'aide d'un bus I^2C (Inter-Integrated Circuit).

Le capteur d'humidité et de température I^2C intègre les éléments suivants : un convertisseur analogique-numérique, un traitement du signal, les données d'étalonnage et une interface I^2C.
Pour commander le composant il faut lui envoyer des commandes. Voici une liste non exhaustive des commandes qu'il est possible d'envoyer.

Description de la commande	Code de la commande en hexadécimal
Mesure de l'humidité relative	0xE3
Mesure de la température	0xF3
Remettre à zéro	0xFE
Lire la version de firmware	0x84 0xB8

Le résultat de la mesure de température peut être converti en degrés Celsius en utilisant l'expression suivante :

$$Temp_{mot} = \frac{(Temp_{\circ C} - 46{,}85) \times 65536}{175{,}72}$$

$Temp_{mot}$ est un mot de 16 bits retourné par le capteur et image de la température.

$Temp_{\circ C}$ est la température mesurée.

Le résultat de la mesure d'humidité peut être converti en humidité relative en utilisant l'expression suivante :

$$RH_{mot} = \frac{(RH_{\%} - 6) \times 65536}{125}$$

RH_{mot} est un mot de 16 bits retourné par le capteur et image de l'humidité relative.

$RH_{\%}$ est l'humidité relative mesurée.

Lors d'un échange d'informations, le dialogue entre le capteur et le microcontrôleur est le suivant :

Demande d'écriture sur le capteur	Envoi de la commande	Demande de lecture du capteur	Octet de poids fort de l'information demandée	Octet de poids faible de l'information demandée	Checksum

Chaque élément de ce tableau est un octet.

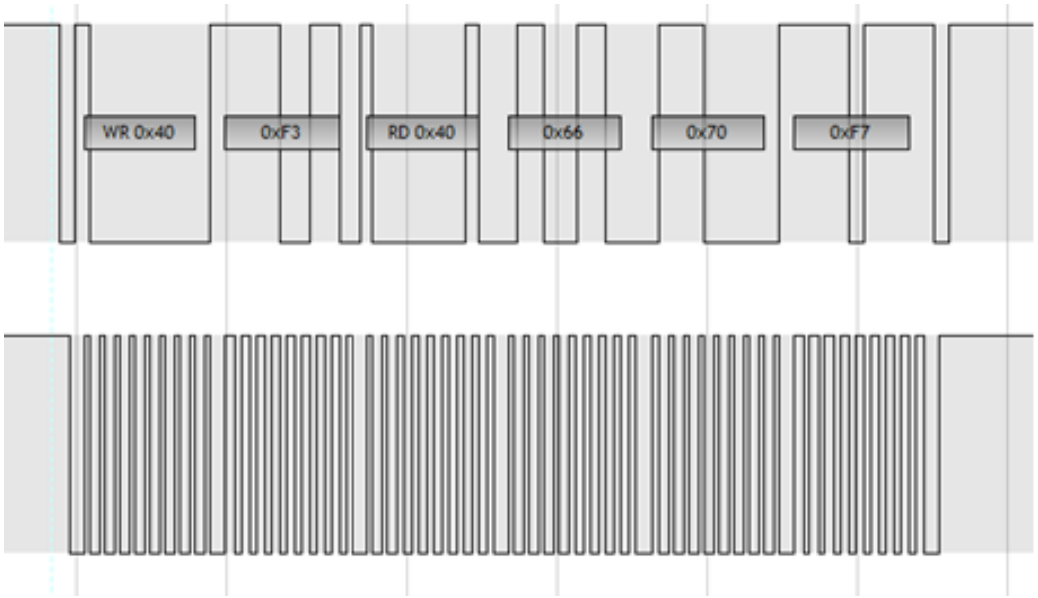

À l'aide d'un logiciel d'analyse de trame, on obtient l'image de la transmission des données suivante :

Question II-1 Trame ci-dessus Données capteur	À partir des informations données sur le capteur et de la trame fournie, **indiquer** : • la commande qui est envoyée au capteur ; • la valeur qui est retournée par le capteur.

Un algorigramme a été établi pour lancer la commande de détection de la température du point de rosée (cf. DR1).

Dans l'algorigramme, les variables doivent être obligatoirement déclarées en base décimale.

Question II-2 DR1	**Compléter** le DR1 en indiquant la valeur décimale que doit prendre la variable « commande » qui précède les envois permettant le déclenchement de la mesure de la température et de la mesure de l'humidité.

Les valeurs renvoyées par le composant sont des valeurs image de la température ou de l'humidité relative codées sur 16 bits.

La routine (ou sous-programme) de lecture renvoie la valeur lue dans une variable nommée « retour » exprimée en base décimale.

Question II-3 DR1	**Compléter** l'algorigramme (DR1) pour que les valeurs des variables « température » et « humidité » contiennent les valeurs exactes (en degrés et en pourcentage).

La routine « Calcul du point de rosée » renvoie une valeur booléenne qui, si elle est vraie, signifie que le point de rosée a été atteint et si elle est fausse qu'il ne l'est pas. Cette valeur booléenne est stockée dans une variable nommée « rosée ».

Pour mettre en fonctionnement les résistances chauffantes, il faut que la variable « res » prenne la valeur 1, et pour les arrêter la valeur 0.

Question II-4 DR1	**Compléter** la fin de l'algorigramme pour que celui-ci gère l'allumage et l'extinction des résistances.

Modèle CCYC : ©DNE

Nom de famille *(naissance)* **:**
(Suivi s'il y a lieu, du nom d'usage)

Prénom(s) :

N° candidat : **N° d'inscription :**

(Les numéros figurent sur la convocation.)

Liberté • Égalité • Fraternité
RÉPUBLIQUE FRANÇAISE

Né(e) le : / /

1.1

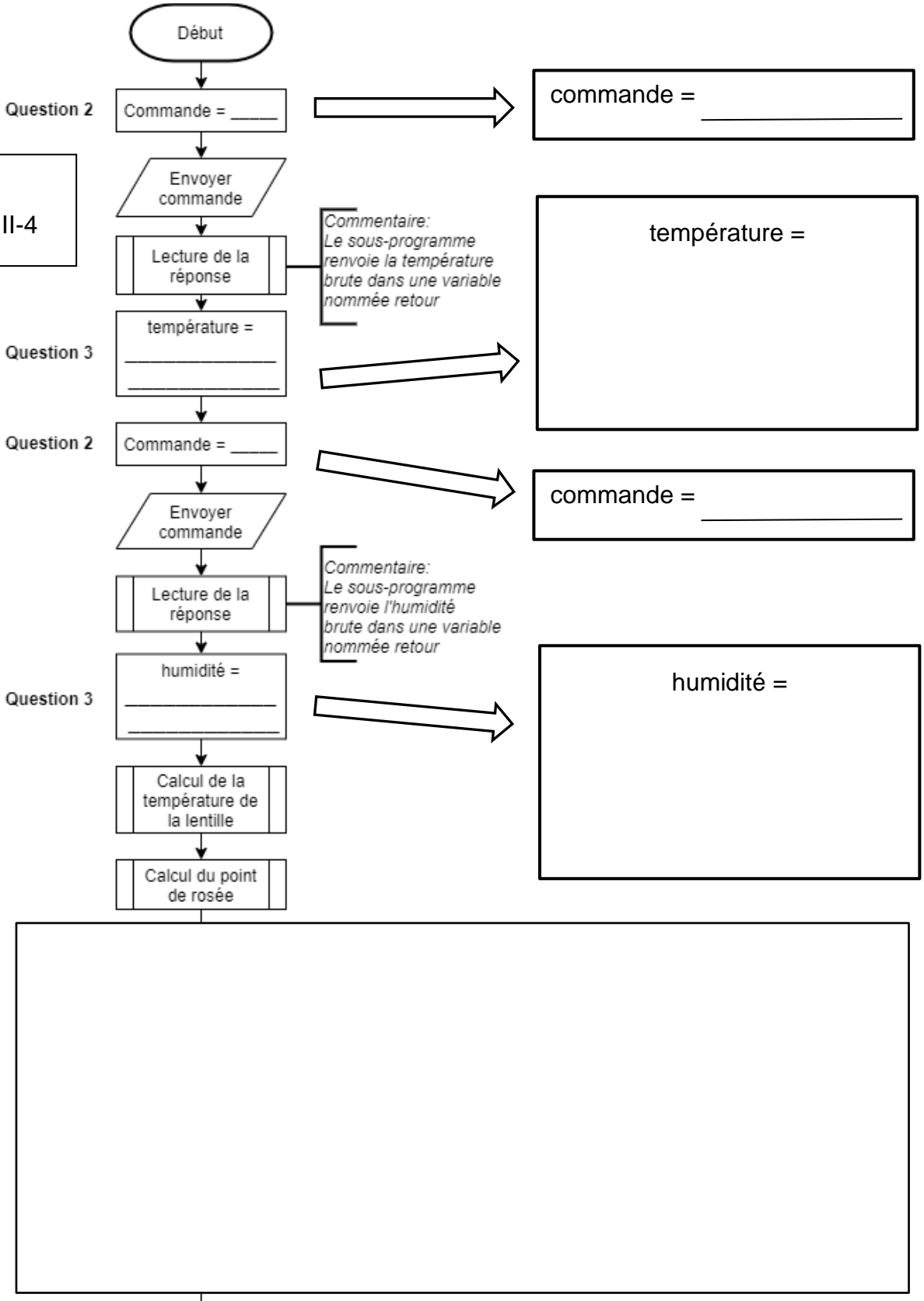

DR1 :

questions II-2 à II-4

G1SSCIN03203