Modèle CCYC : ©DNE

**Nom de famille** *(naissance)* **:**
*(Suivi s'il y a lieu, du nom d'usage)*

**Prénom(s) :**

**N° candidat :** **N° d'inscription :**

(Les numéros figurent sur la convocation.)

Liberté • Égalité • Fraternité
RÉPUBLIQUE FRANÇAISE

**Né(e) le :** / /

1.1

## ÉPREUVES COMMUNES DE CONTRÔLE CONTINU

**CLASSE :** Première

**E3C :** ☒ E3C1 ☒ E3C2 ☐ E3C3

**VOIE :** ☐ Générale ☒ Technologique ☐ Toutes voies (LV)

**ENSEIGNEMENT : histoire-géographie**

**DURÉE DE L'ÉPREUVE :** 2h--

Niveaux visés (LV) : LVA LVB

Axes de programme : thème2histoire ; thème2géographie ; thème3histoire ;

**CALCULATRICE AUTORISÉE :** ☐Oui ☒ Non

**DICTIONNAIRE AUTORISÉ :** ☐Oui ☒ Non

☐ Ce sujet contient des parties à rendre par le candidat avec sa copie. De ce fait, il ne peut être dupliqué et doit être imprimé pour chaque candidat afin d'assurer ensuite sa bonne numérisation.

☐ Ce sujet intègre des éléments en couleur. S'il est choisi par l'équipe pédagogique, il est nécessaire que chaque élève dispose d'une impression en couleur.

☐ Ce sujet contient des pièces jointes de type audio ou vidéo qu'il faudra télécharger et jouer le jour de l'épreuve.

**Nombre total de pages** : 7



**T1CHIGE02043**

**Première partie : questions (10 points)**

1. Définissez le terme « espace productif majeur ». Illustrez votre réponse avec un exemple.

2. Expliquez la concentration des espaces productifs dans les métropoles.

3. Justifiez l'affirmation suivante : « les flux matériels dans le monde augmentent ».

4. Montrez avec un exemple que la France s'industrialise entre 1848 et 1870.

5. Citez deux avancées sociales obtenues entre 1848 et 1870.

**Deuxième partie : analyse de document(s) (sur 10 points)**

Le candidat choisit l'un des deux sujets au choix.

**Sujet d'étude : L'instruction des filles sous la Troisième République avant 1914**

Document 1 : « De l'utilité de l'instruction morale et civique » par les institutrices selon A. Lafut, institutrice.

« Dans notre organisation républicaine, le gouvernement s'occupe de donner l'instruction qui est indispensable à l'homme dans quelque condition qu'il s'y trouve. [...] L'instruction morale et civique est de toute nécessité à l'éducation de la jeunesse, on doit donc s'appliquer à inculquer aux jeunes élèves ces maximes saines […] Par la connaissance des devoirs moraux et des bienfaits de nos nouvelles institutions, nous donnerons à cette génération dans l'enfance des sentiments de justice, de probité et de liberté. Ces qualités sont le complément de l'éducation, et le peuple dont les enfants ont reçu cet enseignement est un peuple fortuné. Dans l'école, pour les enfants du cours élémentaire, par des lectures à leur portée, des exemples donnés de vive voix, on cherchera à captiver leur attention, à faire vibrer le sentiment.
Pour les élèves du cours moyen, […] n'oublions pas non plus à chacun de ces leçons d'ajouter quelques mots sur le progrès de la civilisation, et faisons-en remarquer les bienfaits.
Pour les élèves du cours supérieur […] expliquez la forme des divers gouvernements, faites-en voir les différences, les avantages et les défauts […] et ne terminez jamais sans être sûrs que votre leçon sera profitable à la République, à la Patrie. »

Source : A. Lafut, « De l'utilité de l'instruction morale et civique », *La Citoyenne*, n°60, du 6 au 4 juin 1882. *La Citoyenne* est un journal bimensuel fondé par une institutrice féministe, Hubertine Auclert.

Document 2 : Récit d'une jeune institutrice dans une commune rurale du Territoire de Belfort[1].

« Pour moi, de ma longue carrière, les souvenirs les plus lointains sont ceux de […] ma vie de toute jeune institutrice de 1909 à 1912, dans une école mixte de petit village, à quinze kilomètres d'une gare en une maison isolée, à peu près sans mobilier et sans eau, sans gaz, sans électricité, sans téléphone au village, sans communication, hors la vieille diligence attelée de deux chevaux.
Classe à quatre divisions[2] cours du soir aux jeunes gens (guère plus jeunes que moi) et, surtout, secrétariat de la mairie, pour lequel on ne nous avait rien appris. Autant

dire que, avec un maire de sommaire instruction, on me remettait en main l'administration de la commune. […]
Et grand fut mon embarras, la première année quand il fallut m'occuper des centimes additionnels et du budget , dresser la liste des chevaux hongres[3] (mot inconnu pour moi), rédiger un extrait de matrice cadastrale[4] ou un acte de reconnaissance d'enfant illégitime ou bien aller faire la vente des bois communaux sur les montagnes d'Alsace. […] N'importe qui, à n'importe quelle heure, pouvait venir me trouver en mairie. »

Notes :
1. Ces souvenirs d'avant 1914, ont été recueillis lors d'une enquête menée par des historiens au cours des années 1960.
2. Une classe à quatre divisions est une classe unique qui comporte quatre niveaux différents.
3. Un hongre est un cheval castré.
4. La matrice cadastrale recense pour tout propriétaire tout ce qu'il possède en bâti et en non-bâti.

Source : Mona et Jacques Ozouf, *La République des instituteurs*, Paris, Gallimard-Éditions du seuil, 1990, p. 307-308.

Questions :

1. Relevez les éléments qui montrent comment les institutrices mettent en œuvre l'instruction morale et civique dans leurs classes (Document 1).
2. Citez les différentes tâches que doit assumer une jeune institutrice en campagne (Document 2).
3. Décrivez les conditions d'exercice de son métier et les difficultés auxquelles elle se heurte. (Document 2).
4. Expliquez le rôle des institutrices dans l'enracinement de la République chez les jeunes filles et dans les campagnes (Documents 1 et 2).

Modèle CCYC : ©DNE
Nom de famille (naissance) :
(Suivi s'il y a lieu, du nom d'usage)

Prénom(s) :

N° candidat : N° d'inscription :

(Les numéros figurent sur la convocation.)

Liberté • Égalité • Fraternité
RÉPUBLIQUE FRANÇAISE

Né(e) le : / /

1.1

**Sujet d'étude : vivre à Alger au début XX^e siècle.**

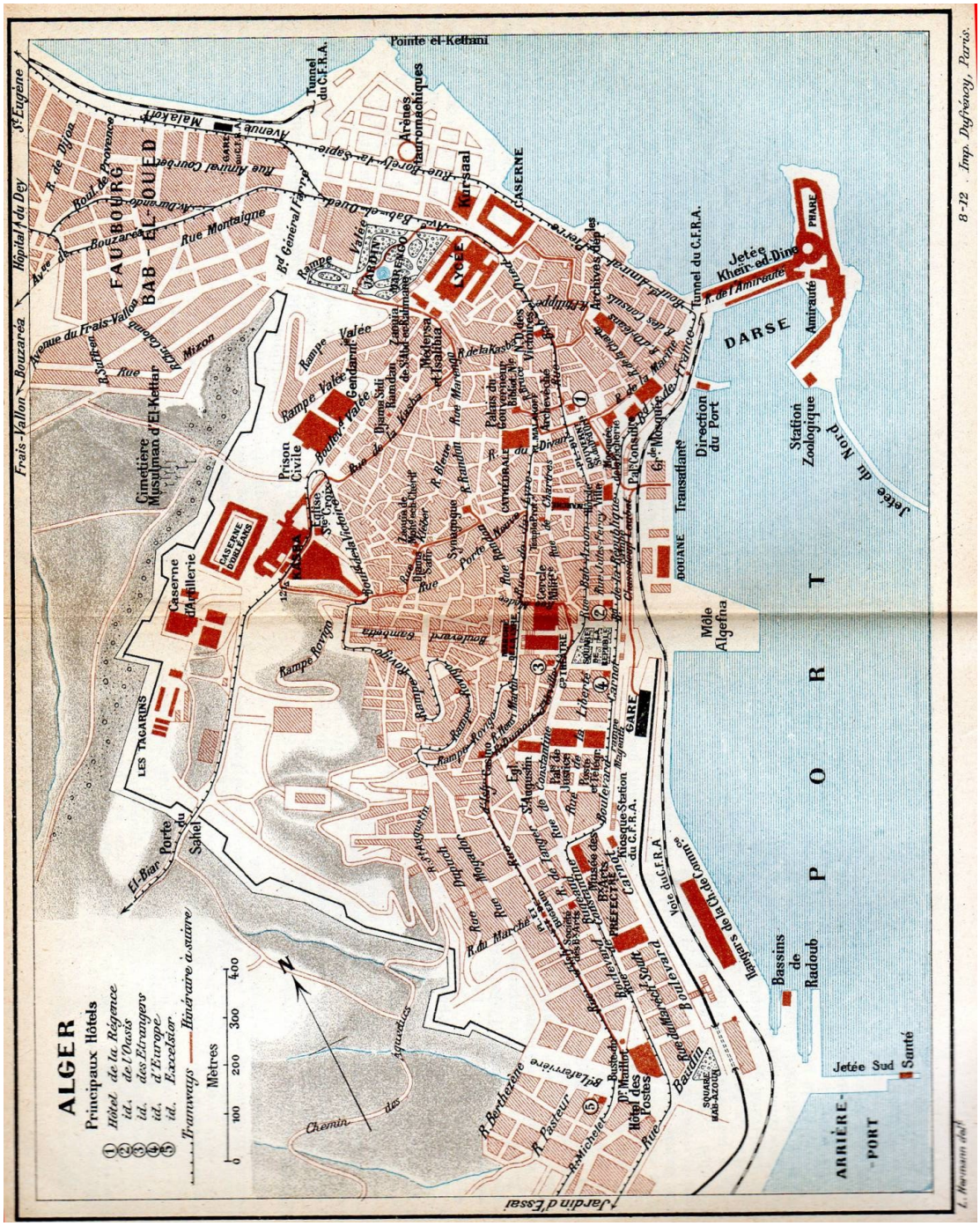

Document 1 : Plan d'Alger. 1911

ALGER
Principaux Hôtels
Hôtel de la Régence
id. de l'Oasis
id. des Etrangers
id. d'Europe
id. Excelsior
Tramways
Itinéraire à suivre
Mètres
0 100 200 300 400
N
Pointe el-Kettani
Tunnel du C.F.R.A.
Frais-Vallon
Bouzaréa
Hôpital du Dey
St Eugène
FAUBOURG
BAB-EL-OUED
Cimetière Musulman d'El-Kettar
Prison Civile
Caserne d'Artillerie
CASERNE DORLÉANS
LES TAGARINS
Porte du Sahel
El-Biar
Jardin d'Essai
Aqueducs
Chemin des
Rampe Valée
Rampe Rovigo
Rue Montaigne
Avenue de Bouzaréa
Avenue du Frais-Vallon
Rue Mizon
Rue Alfuniar Courbet
Rue Bab-el-Oued
Rue Bab-el-Oued
Rue Bab-el-Oued
Rue Marengo
Rue de la Kasba
Rue de la Vieille
Rue de la Marine
Rue de la Lyre
Rue de la Lune
Rue de la Grande Poste
Rue du Marché
Rue Berbrugger
Rue Pasteur
Rue Michelet
Rue Bab-el-Oued
Rue Bab-el-Oued
Rue Bab-el-Oued

Document 2 : Guide touristique d'Alger en 1906

« Le touriste qui ne resterait que 24 heures à Alger pourra, partant de la place du Gouvernement, se promener sur le boulevard de la République pour jouir de la vue sur la baie et le port, puis se rendre au jardin Marengo[1] par la rue Bab-el-Oued ou mieux par le boulevard de France et le boulevard Amiral-Pierre. Il traversera le jardin, visitera la mosquée de Sidi-Abd-er-Rahman, il, montera à travers les rues étroites en escalier du vieil Alger jusqu'à la Kasba, située au point culminant de la ville. Il redescendra ensuite à la place du Gouvernement.

Après déjeuner, on visitera les quelques monuments qui subsistent de l'Alger turc, la mosquée de la Pêcherie, la Grande-Mosquée, le palais de l'Archevêché, la bibliothèque nationale, tous situés au voisinage immédiat de la place du Gouvernement. Puis on prendra, également sur cette place, le tram électrique de Mustapha-Supérieur du boulevard Bru [...]

La place du Gouvernement est restée le centre et le cœur d'Alger. Là, convergent les principales artères de la ville. Là, stationnent les services de trams qui traversent Alger du Nord au Sud, conduisant, d'une part à Saint-Eugène, de l'autre à Mustapha : les trams (jaunes) qui suivent les voies les plus voisines de la mer stationnent sur le côté Est de la place ; les trams (bruns) qui suivent les rues Bab-el-Oued et Bab-Azzoun et montent à Mustapha-Supérieur, sur le côté Ouest. La place, sur laquelle se dresse la statue équestre du duc d'Orléans[2] est un rectangle dont trois côtés sont formés par des maisons à arcades ; le quatrième côté est occupé par « la mosquée de la Pêcherie, toute blanche, aux murs dentelés, élançant au-dessus de sa coupole et de ses dômes la fine silhouette du minaret ; puis une large échappée se découvre avec le port, la mer. » [...]

La partie haute d'Alger [La Kasba], occupant les pentes les plus escarpées de la colline, est celle qui a le mieux conservé son caractère indigène. Les ruelles en escalier du vieil Alger forment l'enchevêtrement le plus bizarre qu'il soit possible d'imaginer [...] »

Notes :

1. Victoire napoléonienne
2. Membre de la famille royale : fils de Louis-Philippe qui participa à la conquête de l'Algérie.

Source : G. Jacqueton, A. Bernard et S. Gsell, *Algérie et Tunisie*, collection des guides Joanne, Hachette, 1906.

Questions :

1. Identifiez la nature et les destinataires des deux documents.
2. Identifiez les deux grands quartiers de la ville et caractérisez-les. (documents 1 et 2)
3. Relevez les éléments qui montrent la présence coloniale française. (documents 1 et 2)
4. D'après vos connaissances et les deux documents, montrez que la ville d'Alger et son organisation au début du XX$^{e}$ siècle sont représentatives de la société coloniale française.